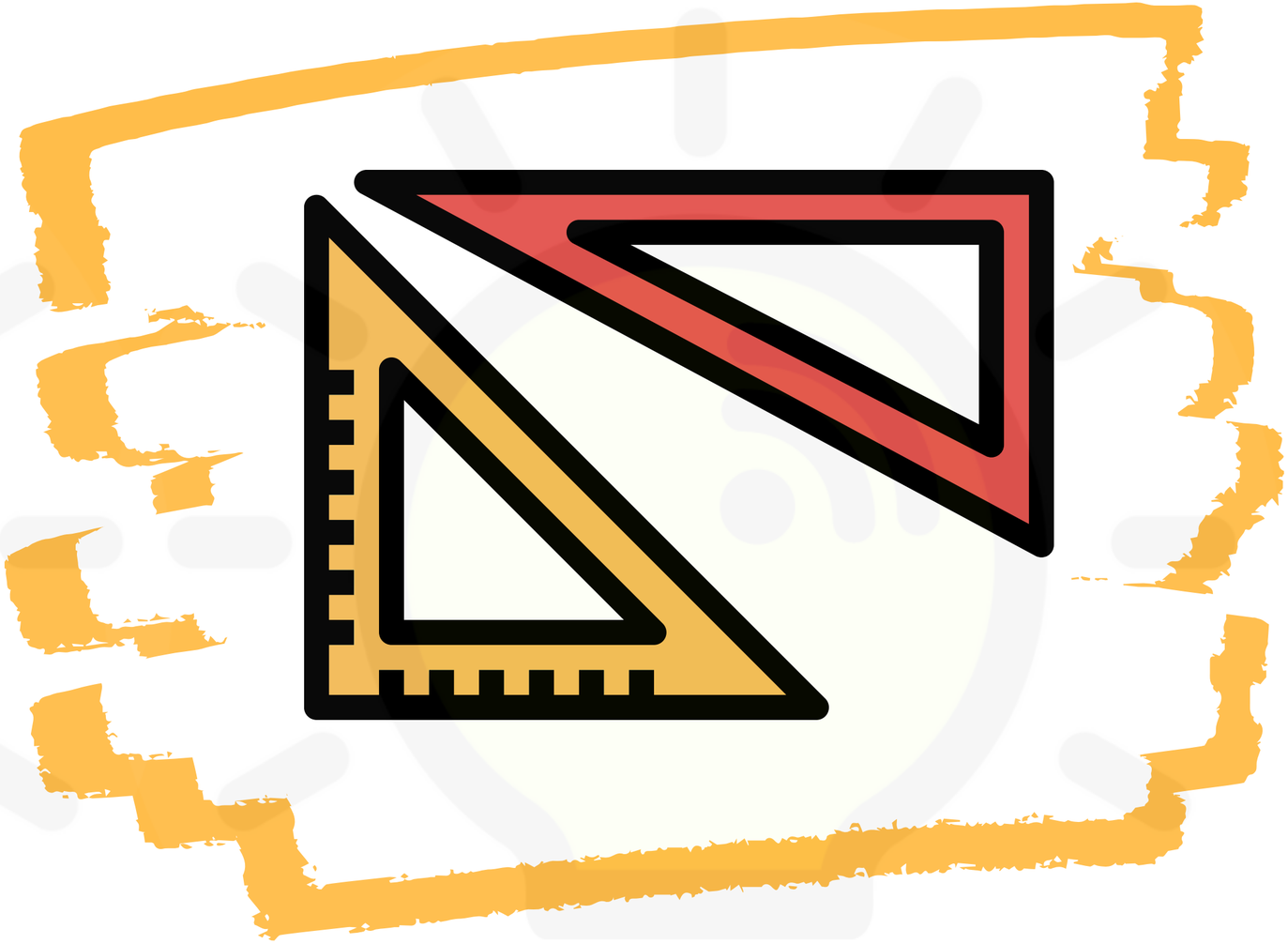

# LE SQUADRE DA DISEGNO

tecnologiaduepuntozero.it
a cura di Martina Baldini

# LE SQUADRE

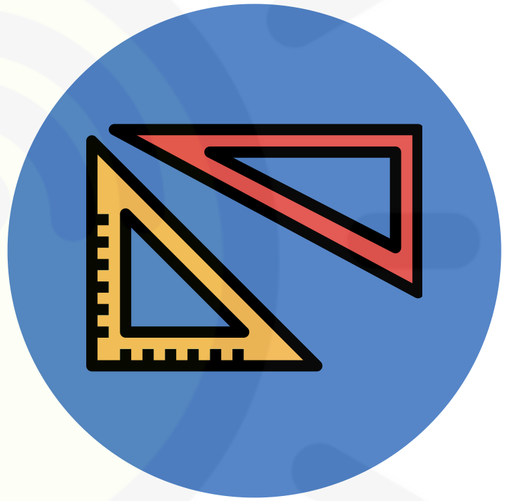

# A COSA SERVONO

# LE SQUADRE

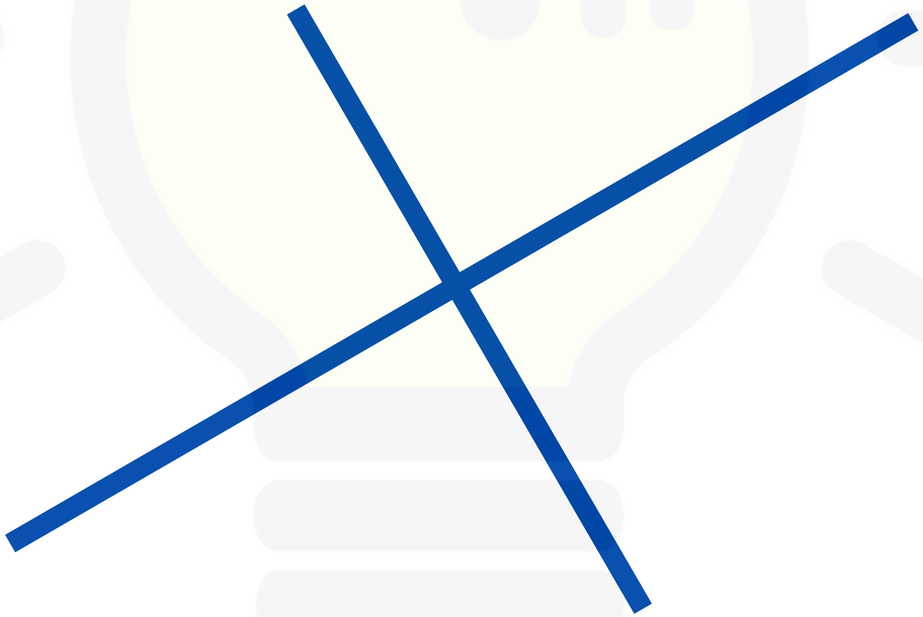

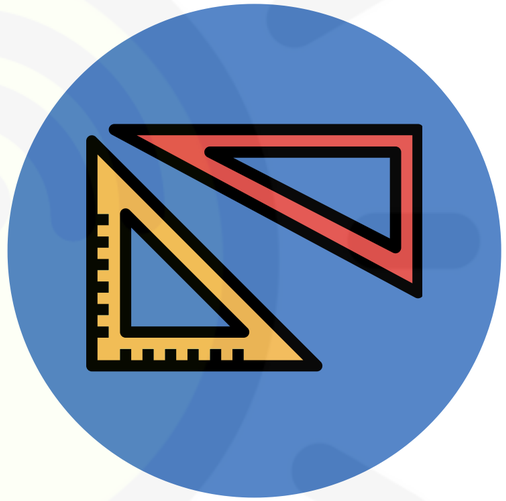

Servono a tracciare linee rette

- tra loro perpendicolari
- tra loro parallele
- inclinate secondo angoli fissi

## A COSA SERVONO

# LE SQUADRE

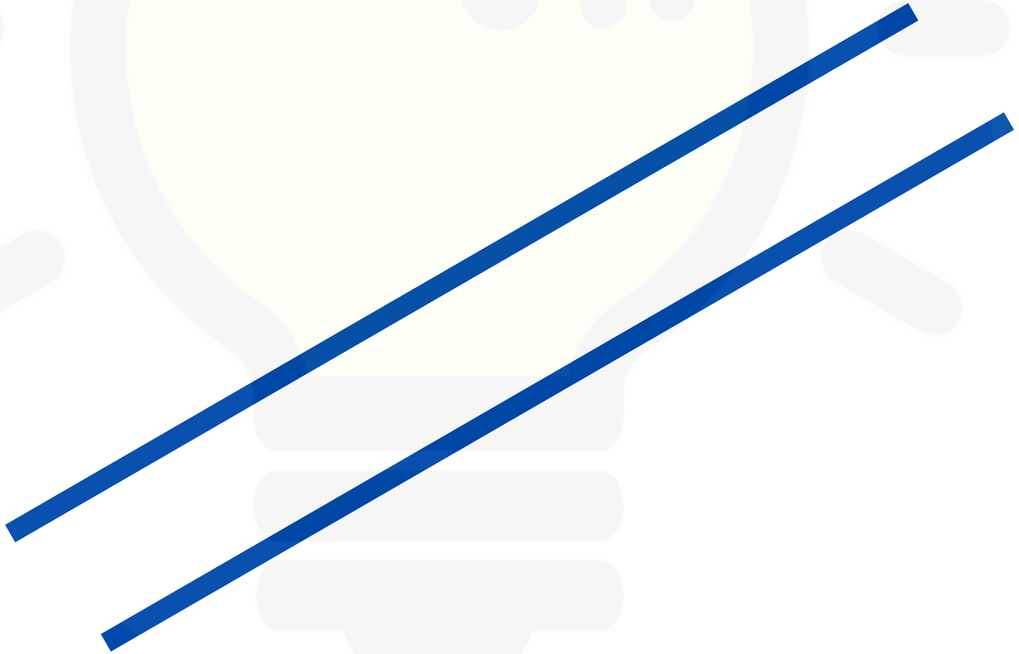

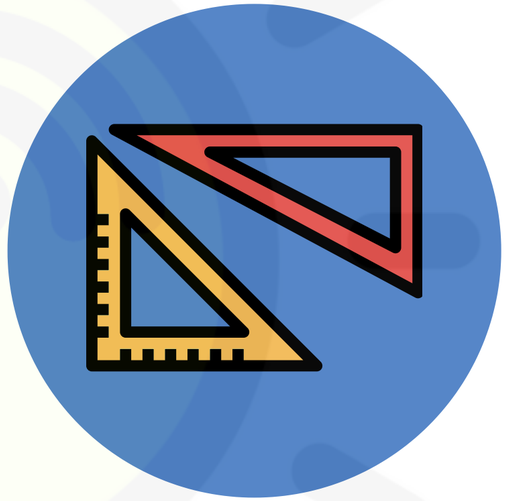

Servono a tracciare linee rette

- tra loro perpendicolari
- tra loro parallele
- inclinate secondo angoli fissi

## A COSA SERVONO

# LE SQUADRE

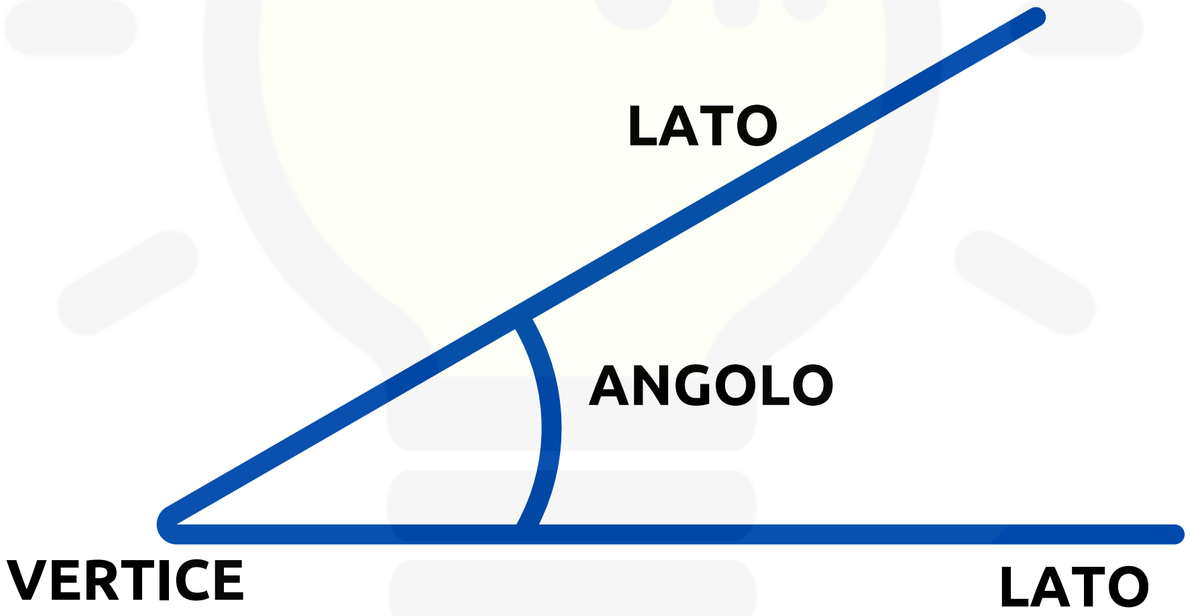

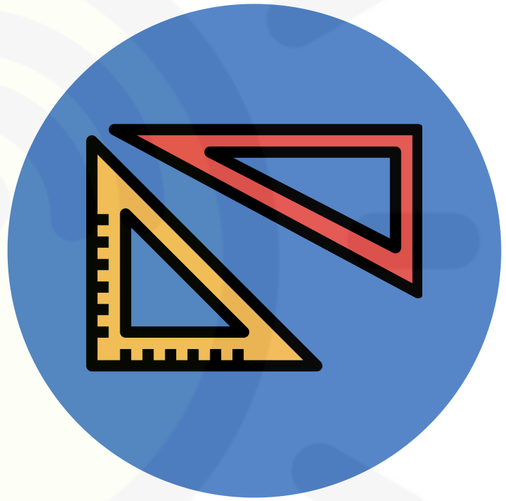

Servono a tracciare linee rette

- tra loro perpendicolari
- tra loro parallele
- inclinate secondo angoli fissi

## A COSA SERVONO

# LE SQUADRE

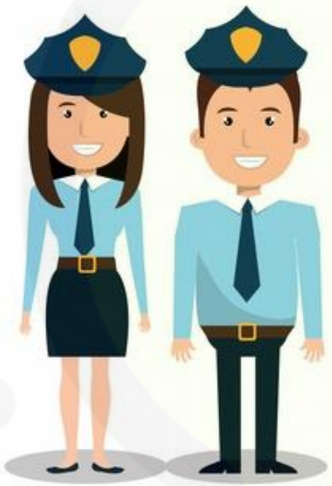

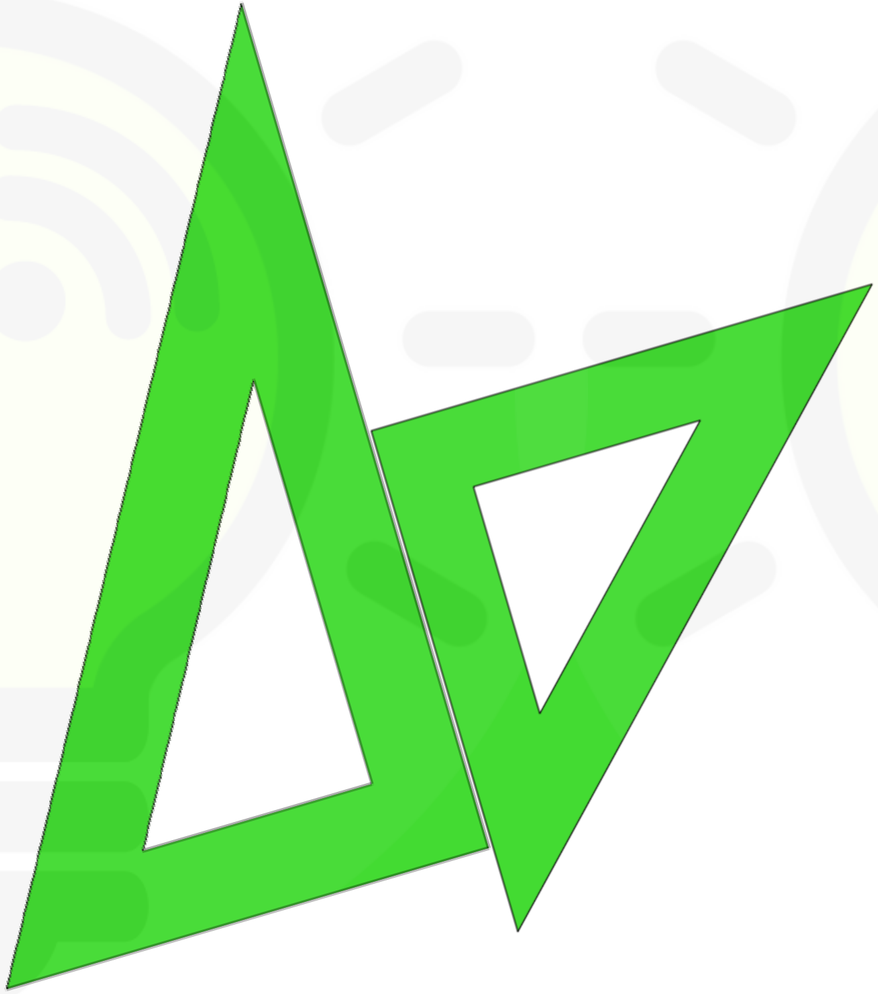

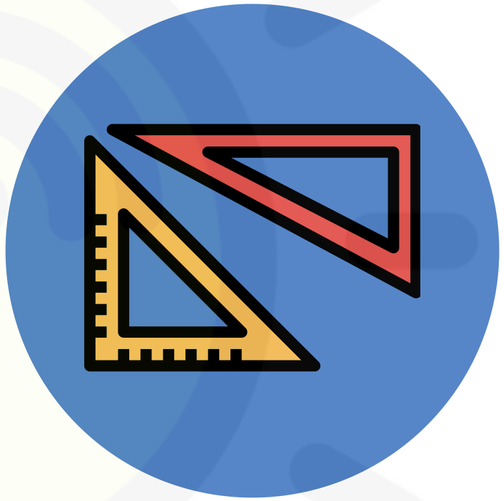

Spesso dovrai usarle in coppia!

## A COSA SERVONO

# LE SQUADRE

# COME SONO FATTE

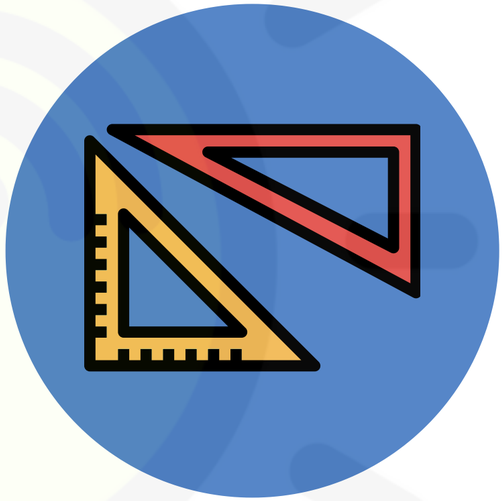

# LE SQUADRE

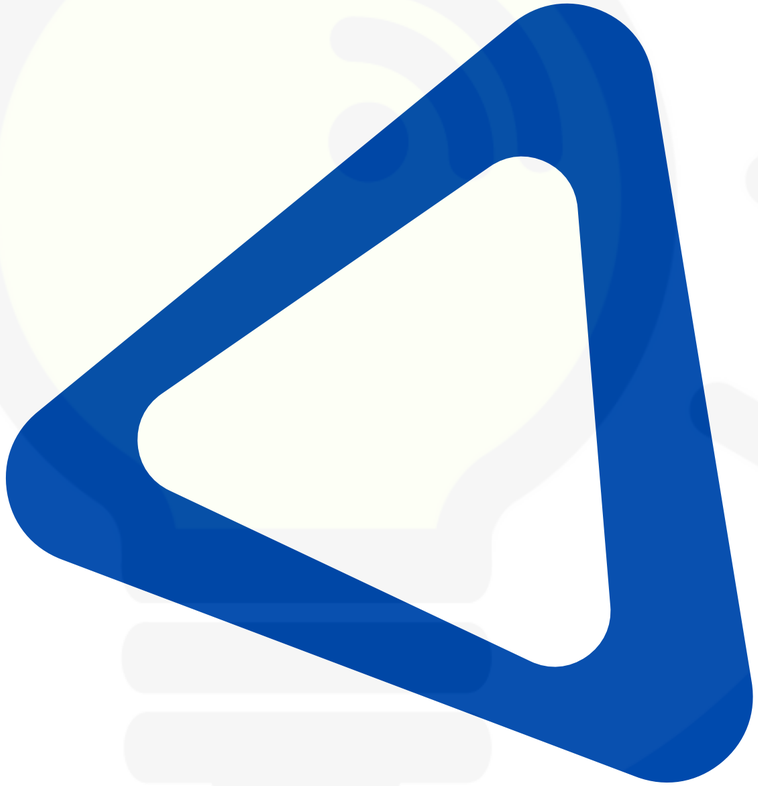

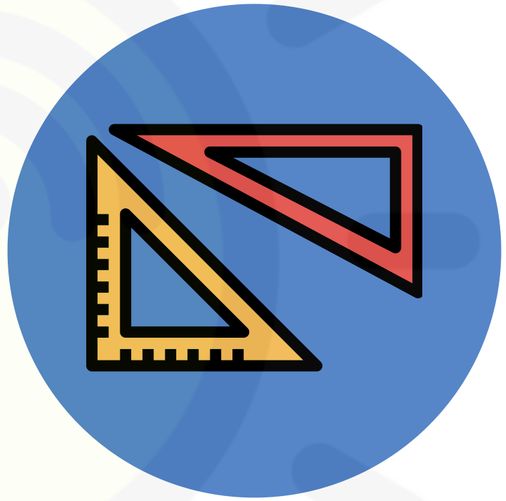

Sono

- di forma triangolare
- in plastica trasparente

## COME SONO FATTE

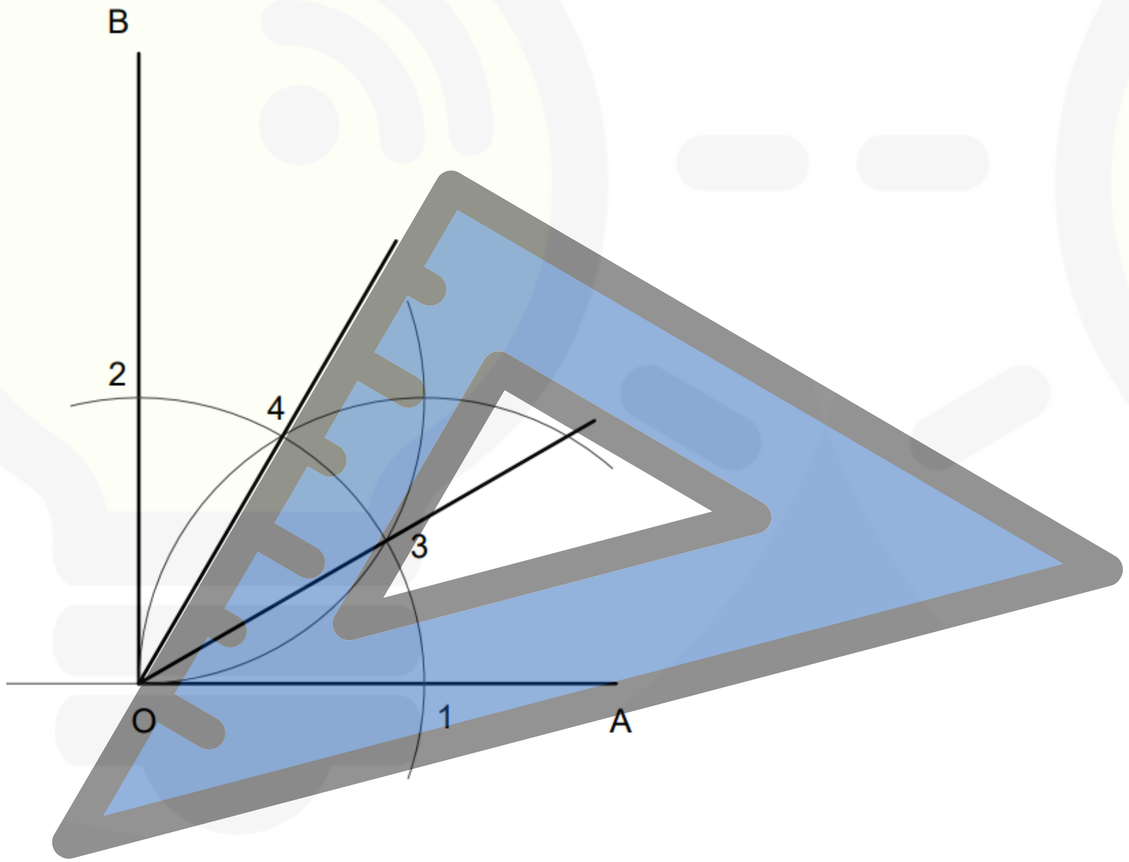

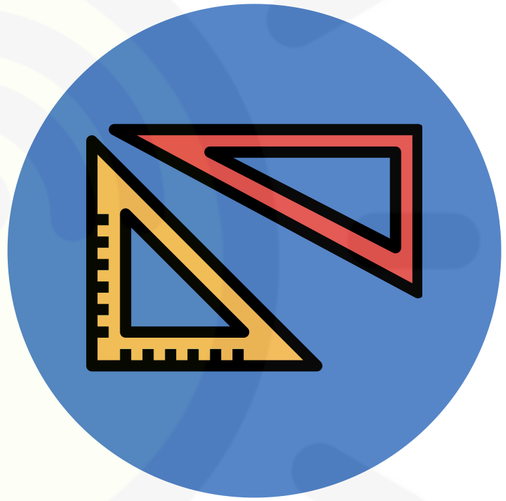

# LE SQUADRE

Sono

- di forma triangolare
- in plastica trasparente

## COME SONO FATTE

# LE SQUADRE

# MANUTENZIONE

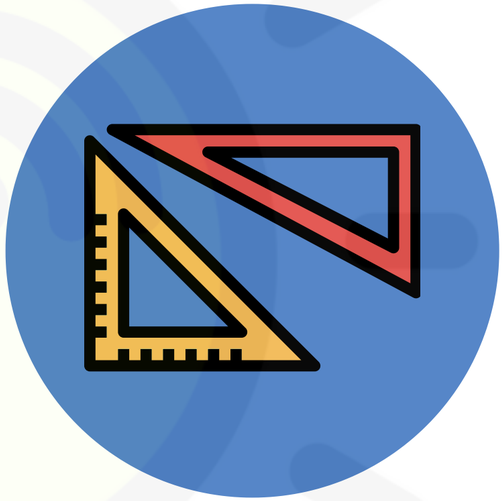

# LE SQUADRE

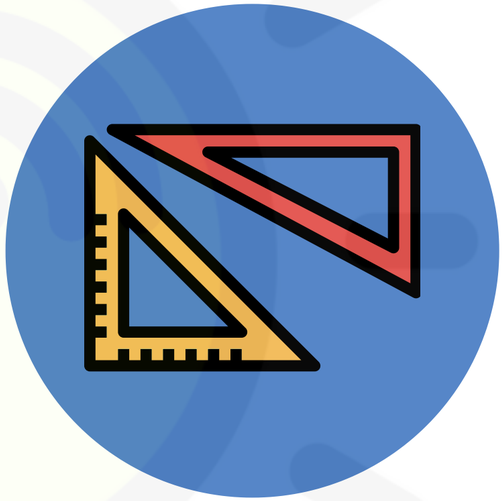

## MANUTENZIONE

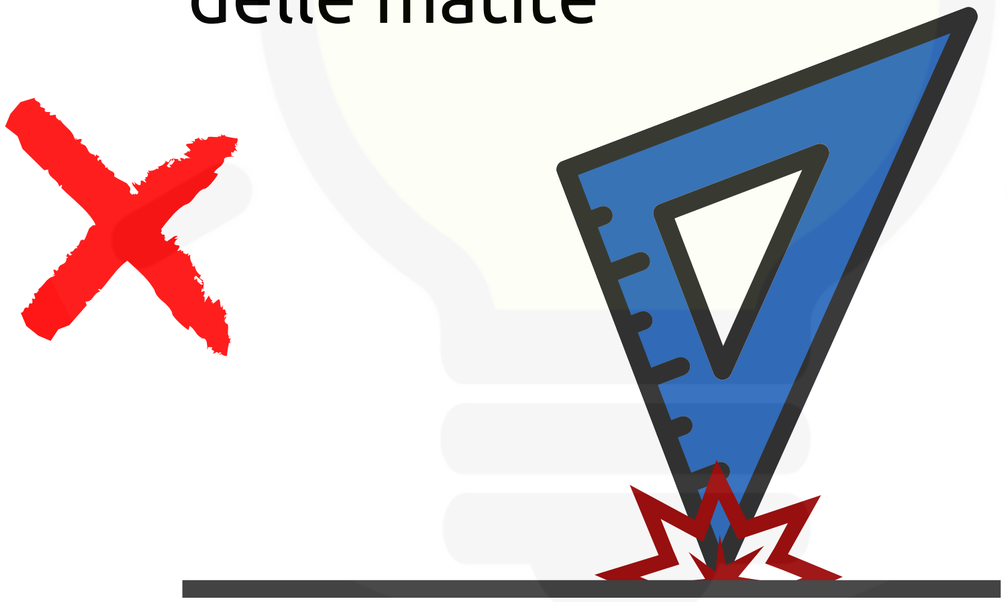

Evitare che

- cadano per terra: le loro punte sono molto delicate
- si sporchino con i residui della gomma o con la mina delle matite

# LE SQUADRE

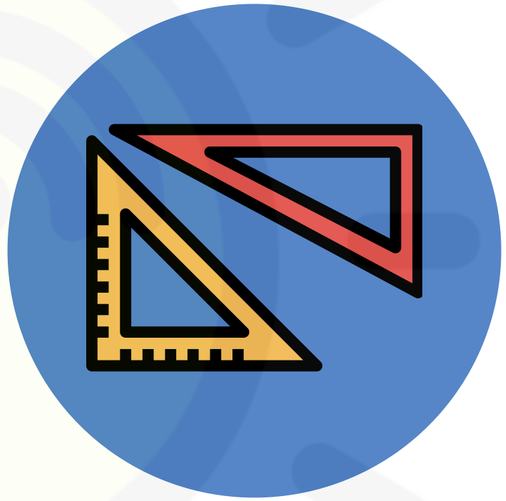

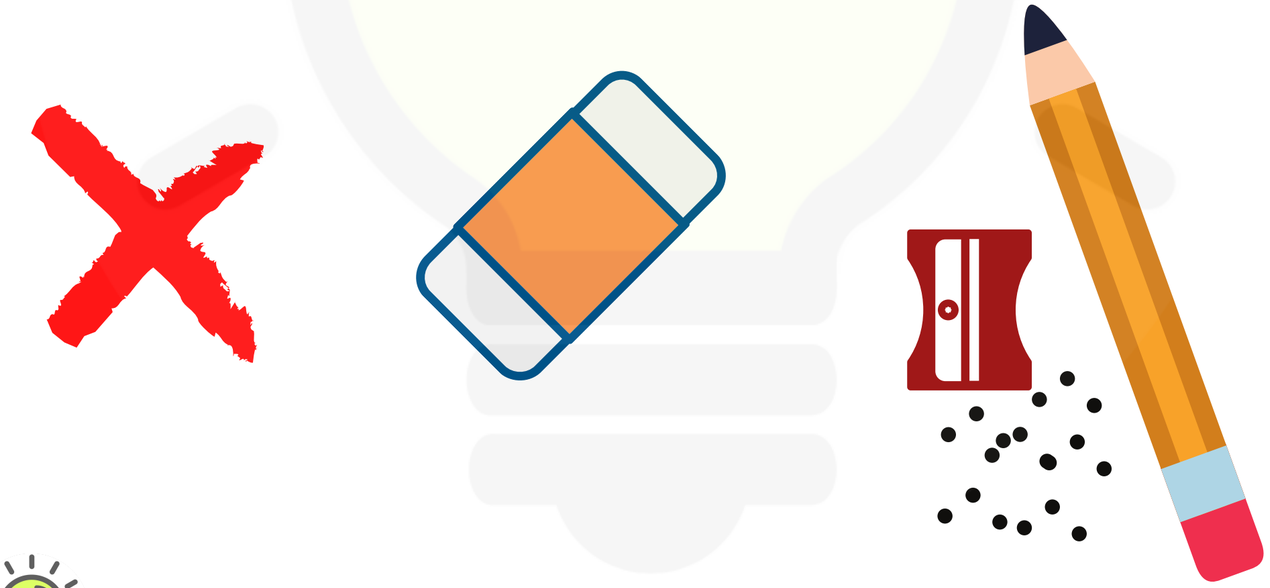

Evitare che

- cadano per terra: le loro punte sono molto delicate
- si sporchino con i residui della gomma o con la mina delle matite

## MANUTENZIONE

# TIPI DI SQUADRE

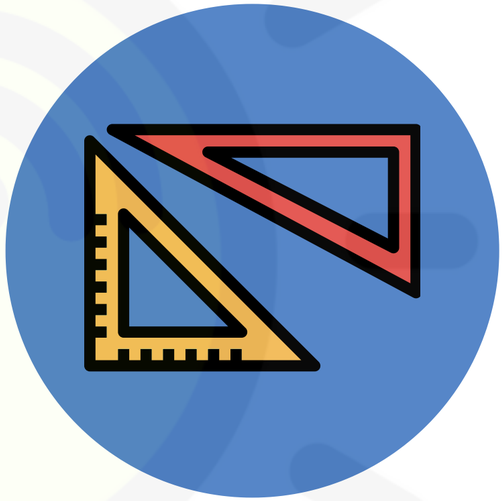

# LE SQUADRE

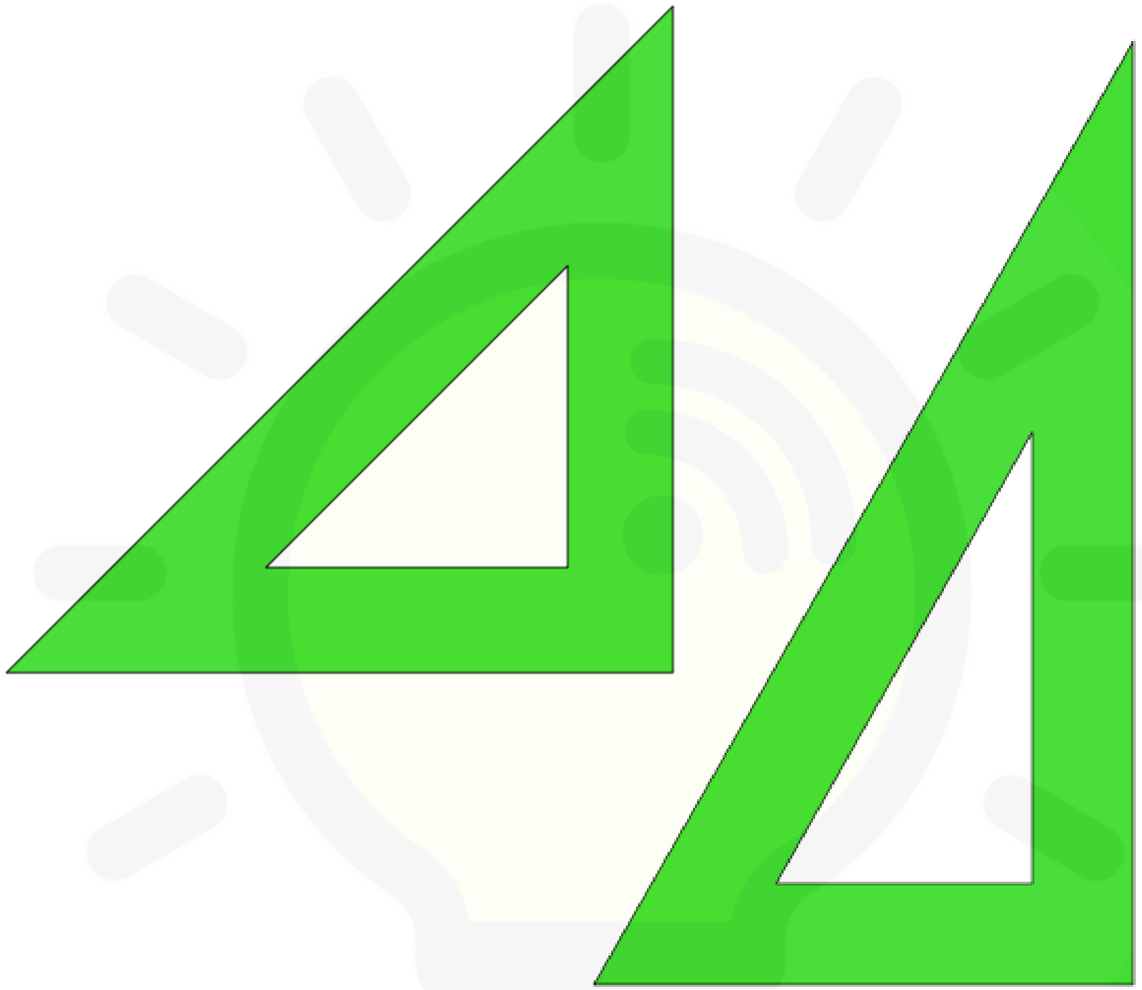

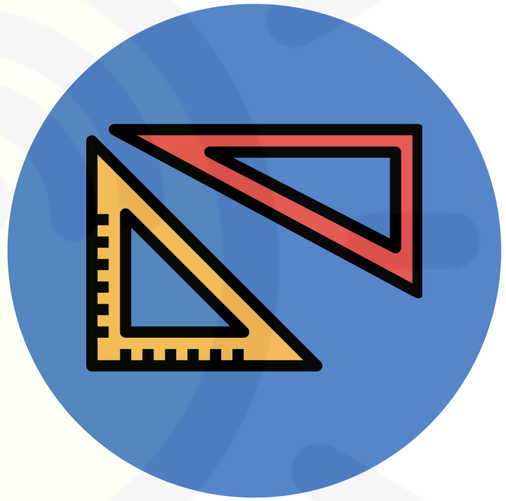

## TIPI DI SQUADRE

# LE SQUADRE

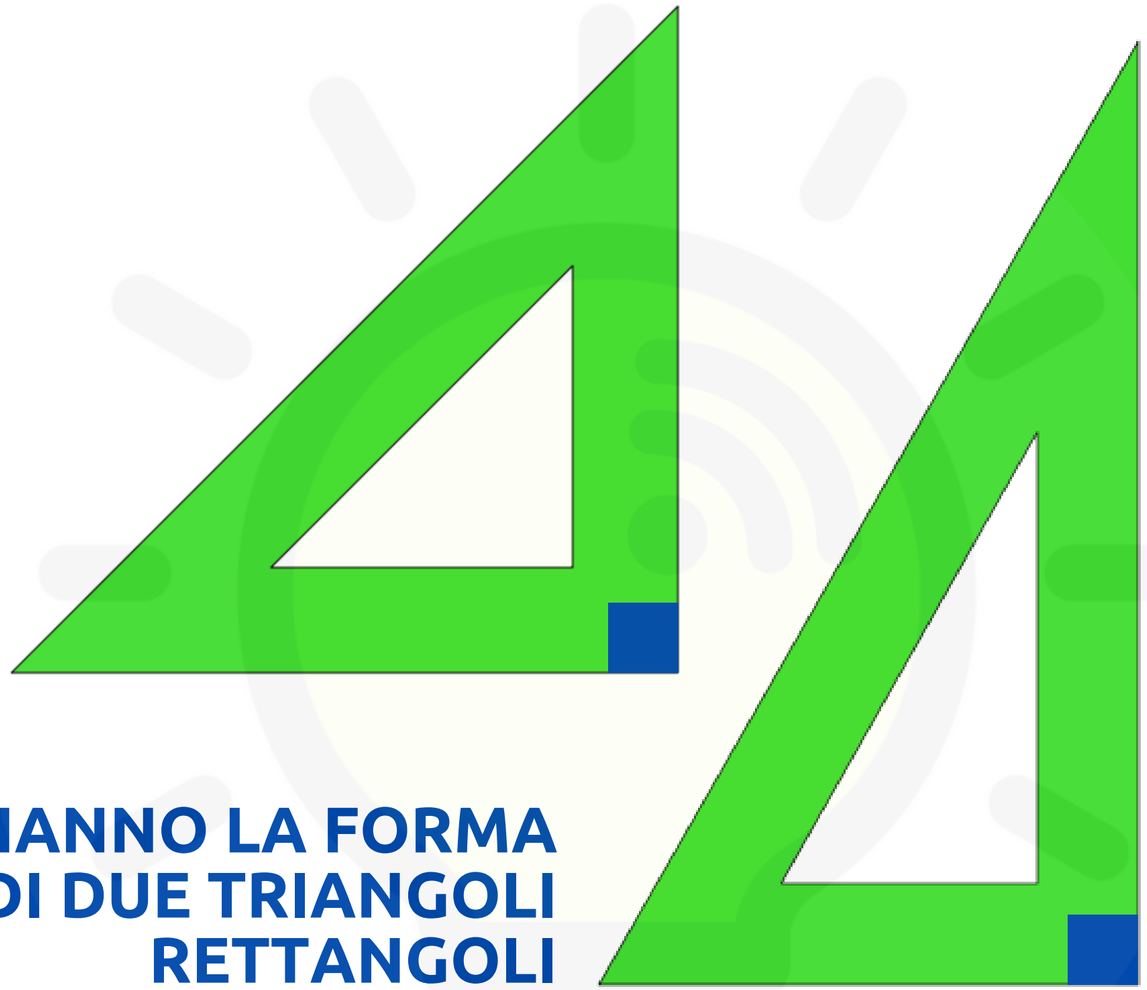

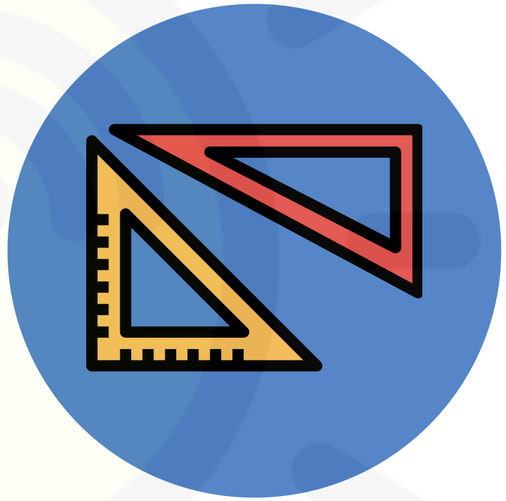

**HANNO LA FORMA DI DUE TRIANGOLI RETTANGOLI**

## TIPI DI SQUADRE

# LE SQUADRE

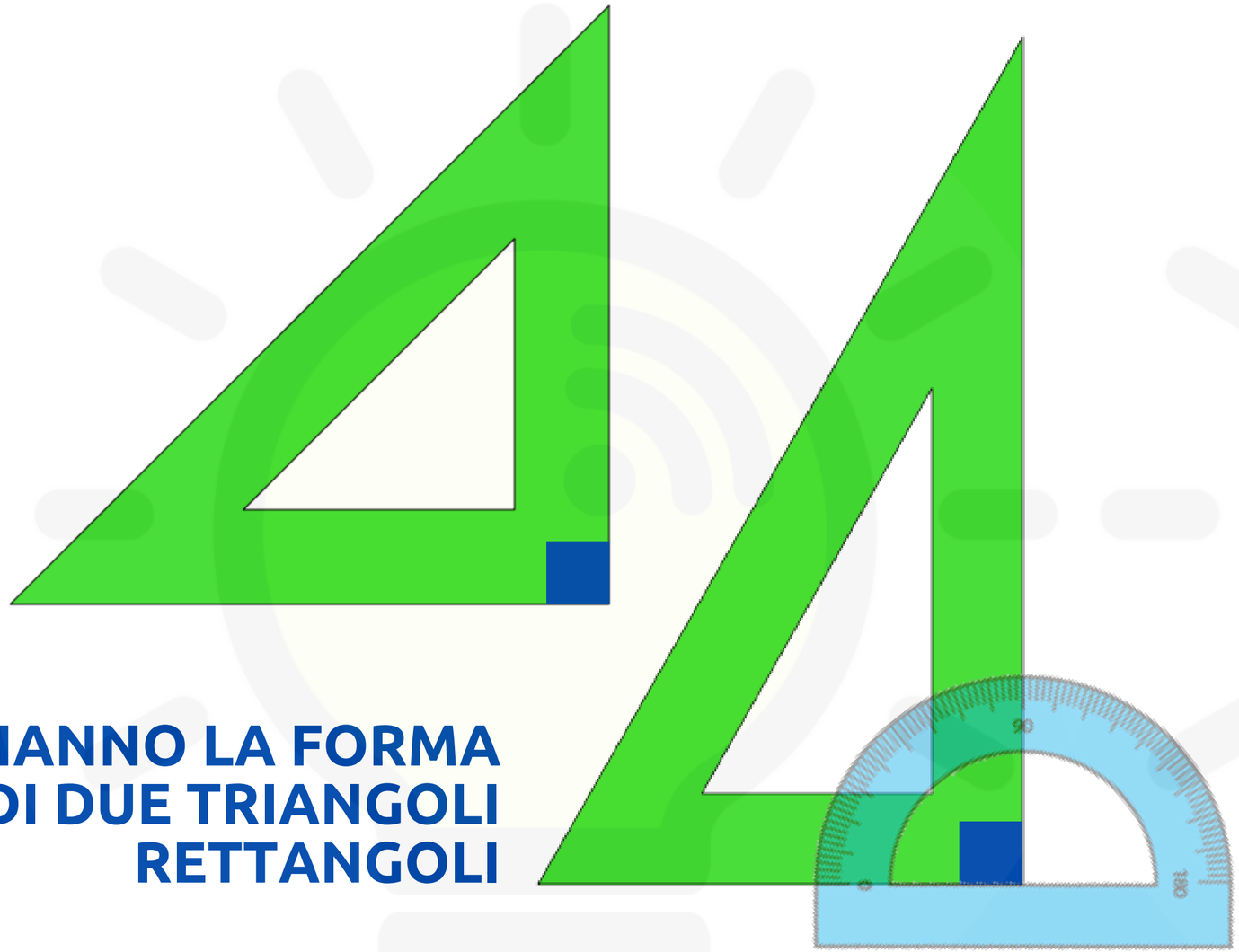

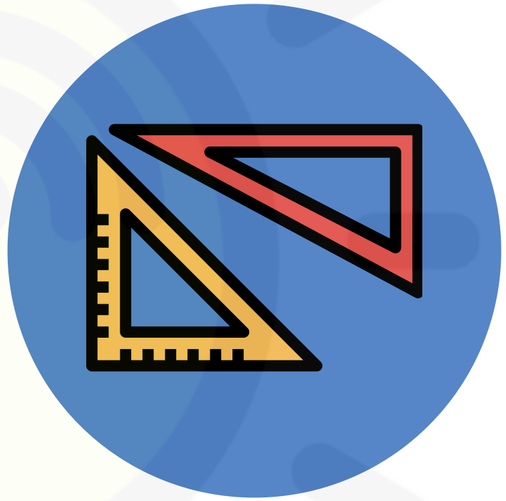

**HANNO LA FORMA DI DUE TRIANGOLI RETTANGOLI**

prova a misurarne gli angoli retti con il goniometro!

# TIPI DI SQUADRE

# LE SQUADRE

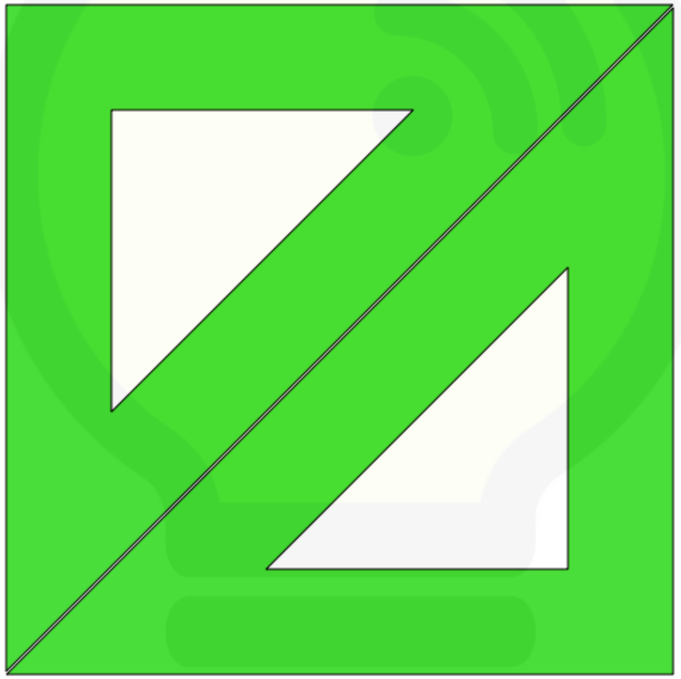

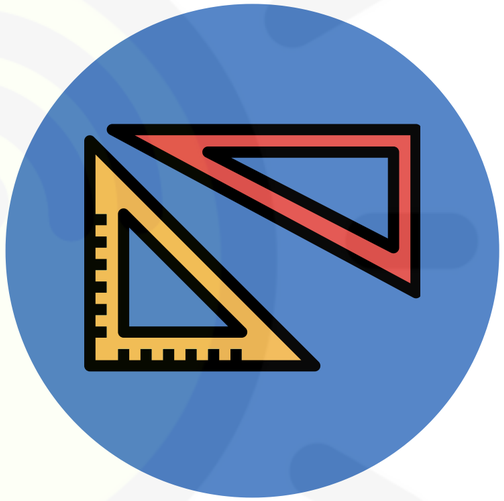

Prendi la squadra più piccola
accostala in questo modo a una squadra identica:

## TIPI DI SQUADRE

# LE SQUADRE

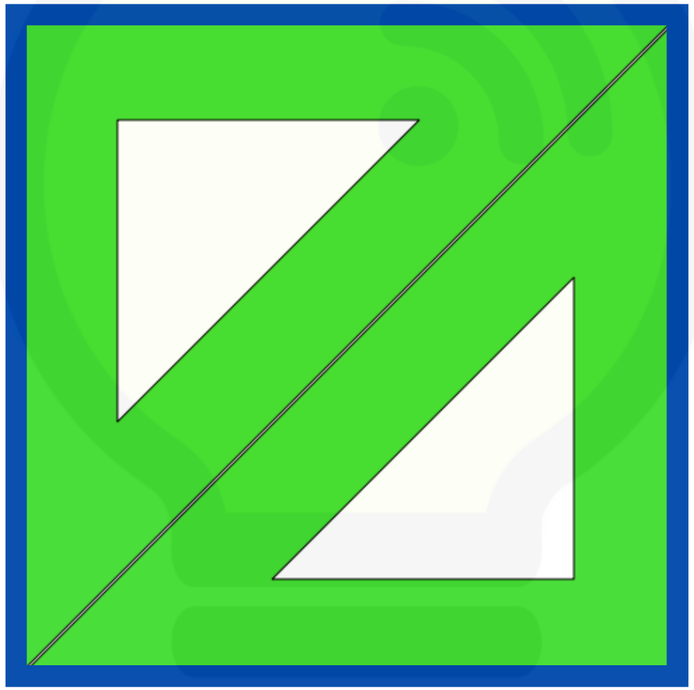

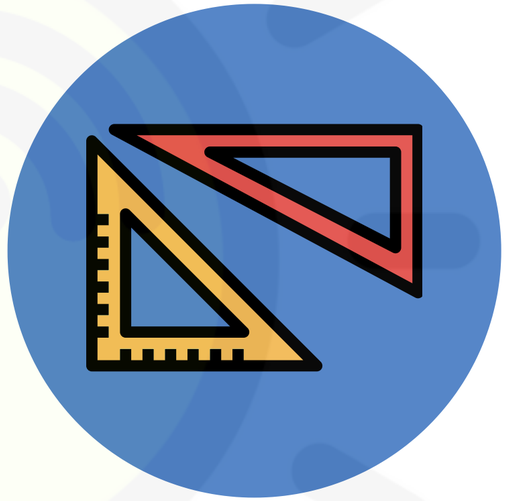

Prendi la squadra più piccola
accostala in questo modo a una squadra identica:

**che forma geometrica hai ottenuto?**

## TIPI DI SQUADRE

# LE SQUADRE

Prendi la squadra più piccola
accostala in questo modo a una squadra identica:

**che forma geometrica hai ottenuto?**

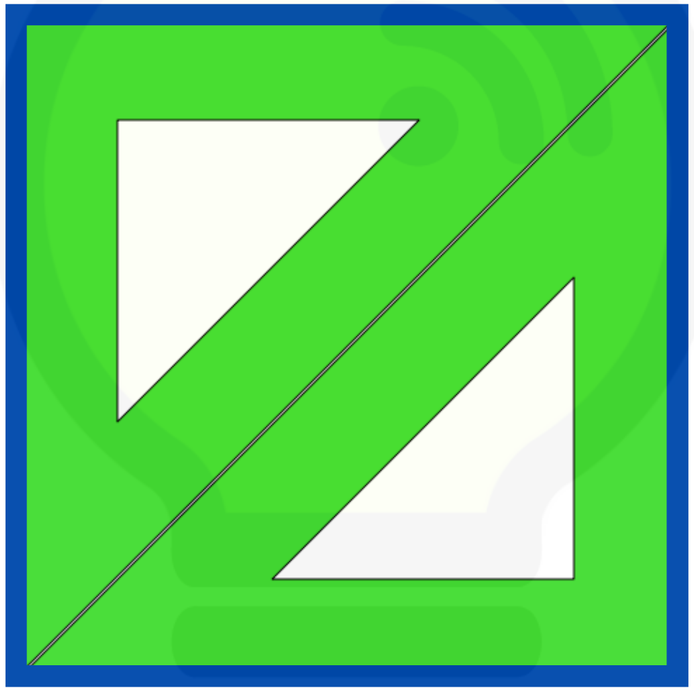

misura i lati...

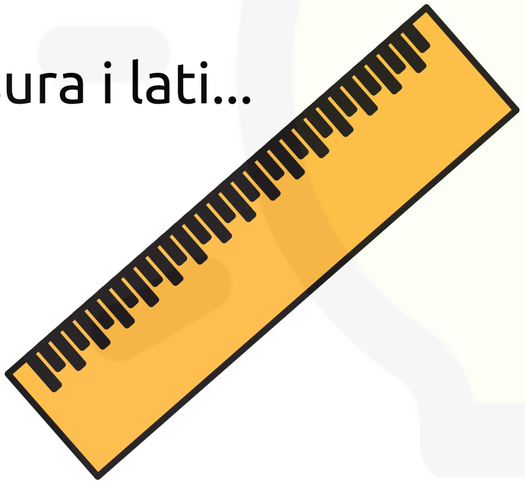

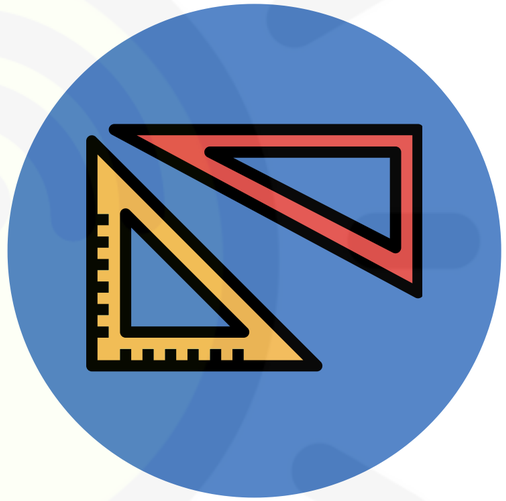

# TIPI DI SQUADRE

# LE SQUADRE

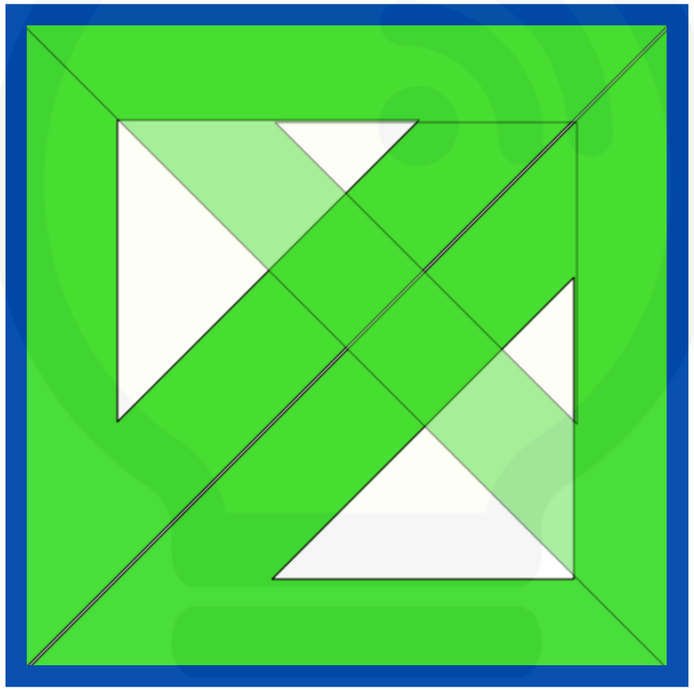

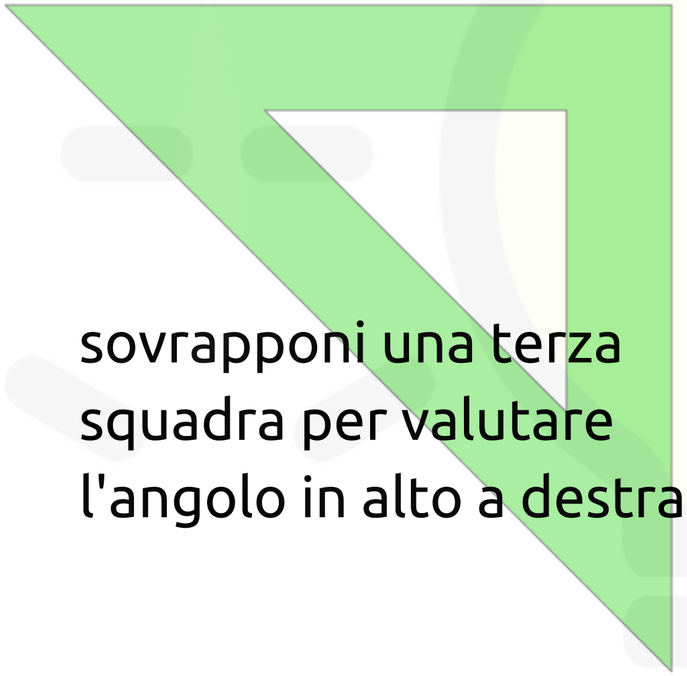

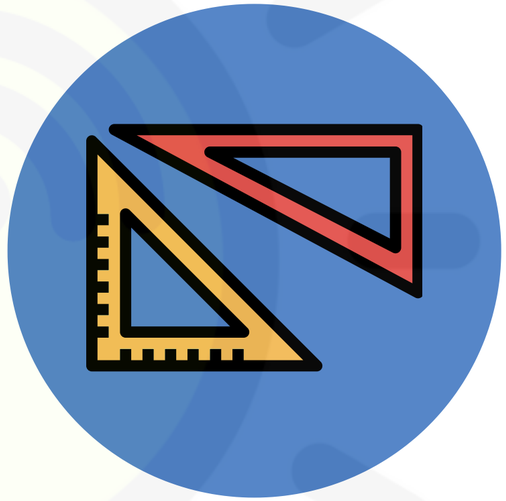

Prendi la squadra più piccola
accostala in questo modo a una squadra identica:

**che forma geometrica hai ottenuto?**

sovrapponi una terza
squadra per valutare
l'angolo in alto a destra...

# TIPI DI SQUADRE

# LE SQUADRE

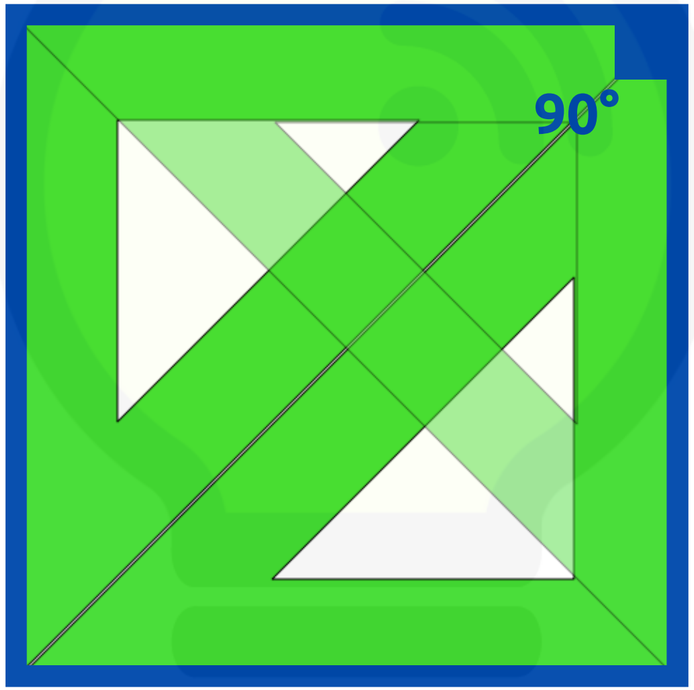

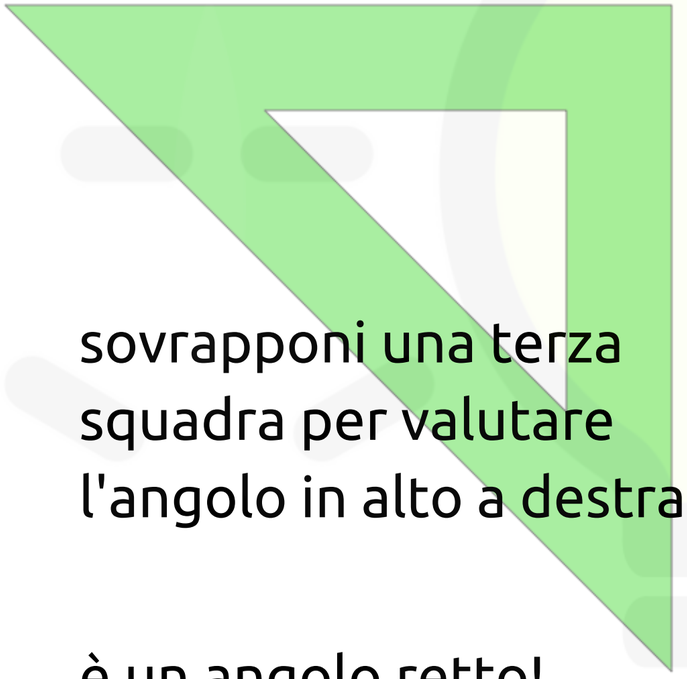

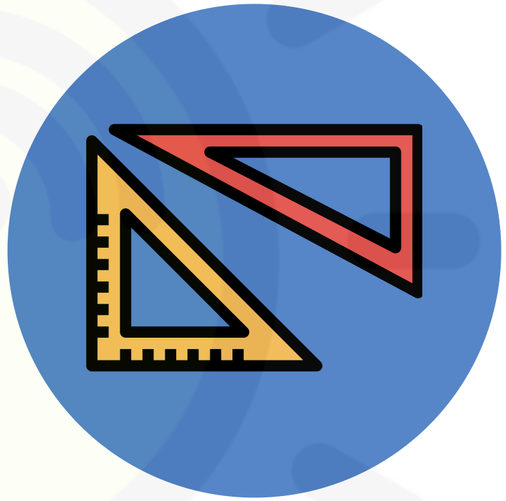

Prendi la squadra più piccola
accostala in questo modo a una squadra identica:

**che forma geometrica hai ottenuto?**

sovrapponi una terza
squadra per valutare
l'angolo in alto a destra...

è un angolo retto!

## TIPI DI SQUADRE

# LE SQUADRE

Prendi la squadra più piccola
accostala in questo modo a una squadra identica:

**che forma geometrica hai ottenuto?**

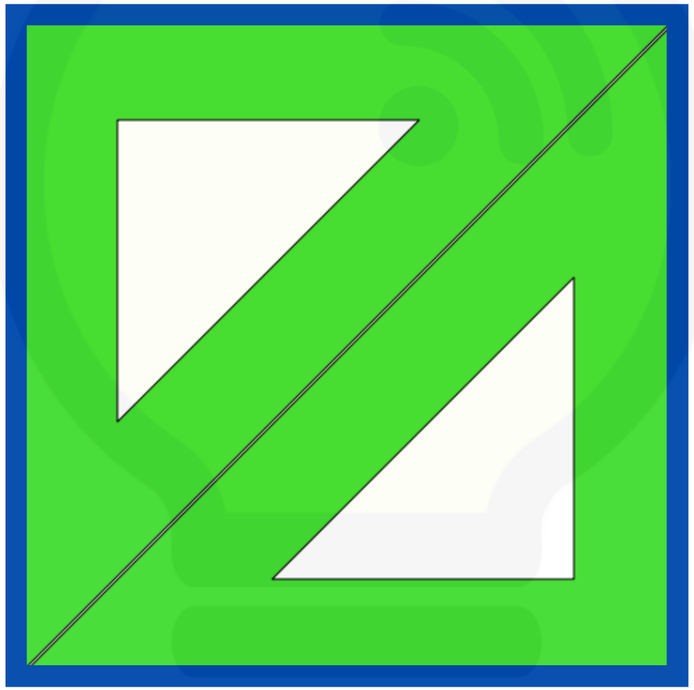

**UN QUADRATO!**

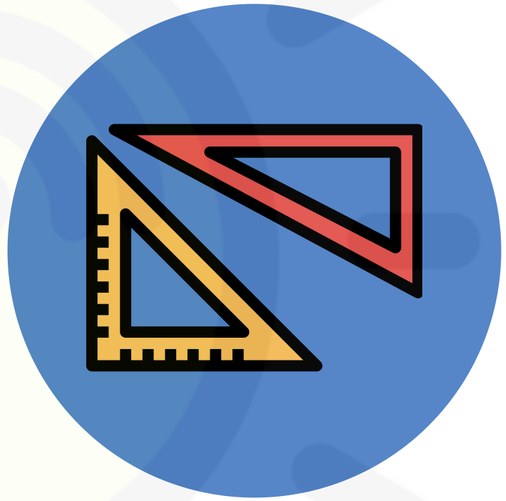

# TIPI DI SQUADRE

# LE SQUADRE

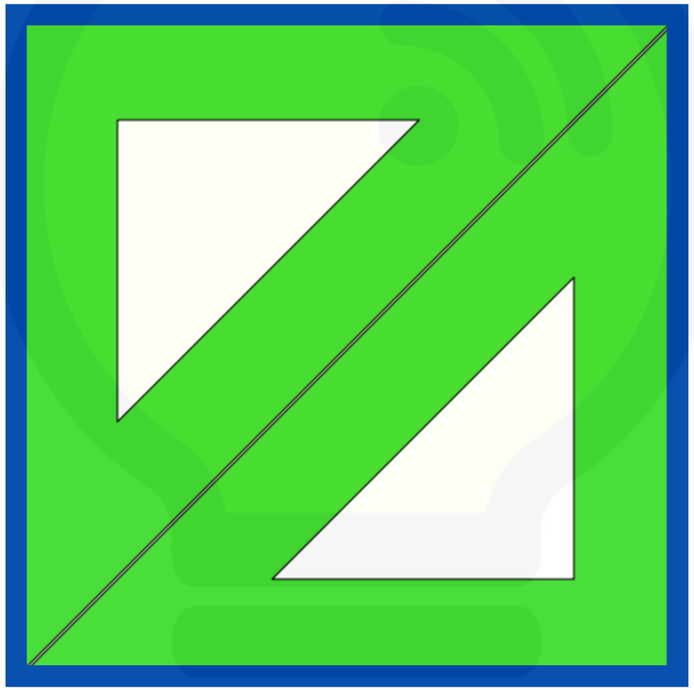

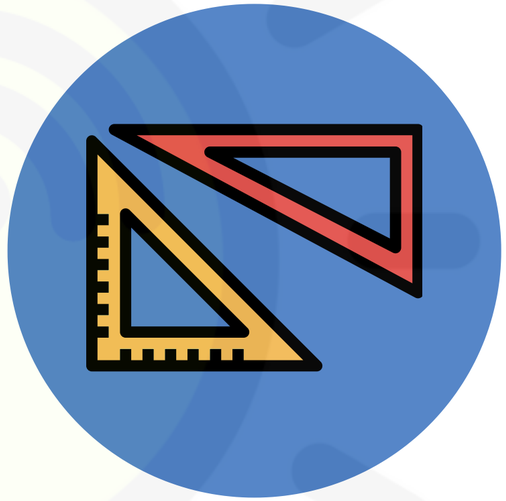

Prendi la squadra più piccola
accostala in questo modo a una squadra identica:

**UN QUADRATO!**

**Prova a indovinare l'ampiezza dei tre angoli della squadra**

# TIPI DI SQUADRE

# LE SQUADRE

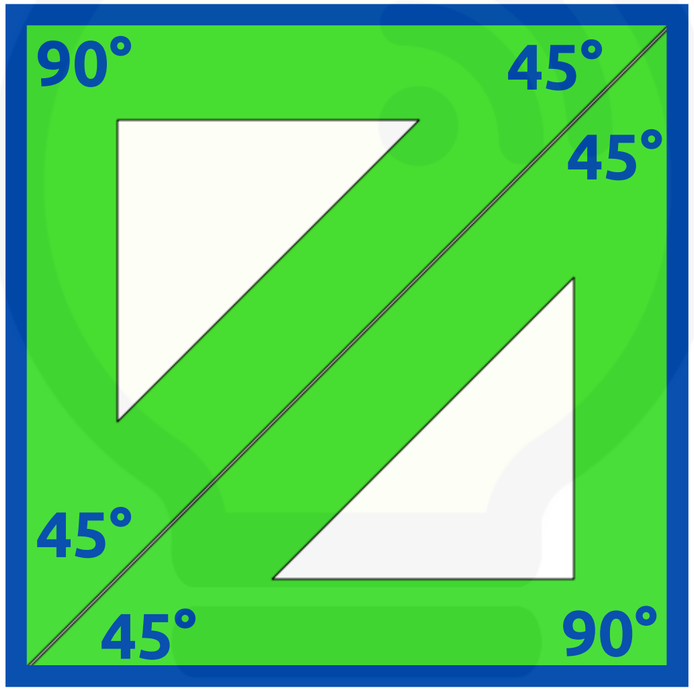

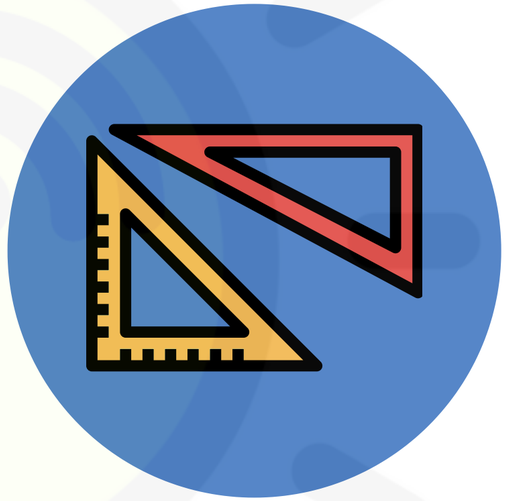

Prendi la squadra più piccola
accostala in questo modo a una squadra identica:

**UN QUADRATO!**

**Prova a indovinare l'ampiezza dei tre angoli della squadra**

# TIPI DI SQUADRE

# LE SQUADRE

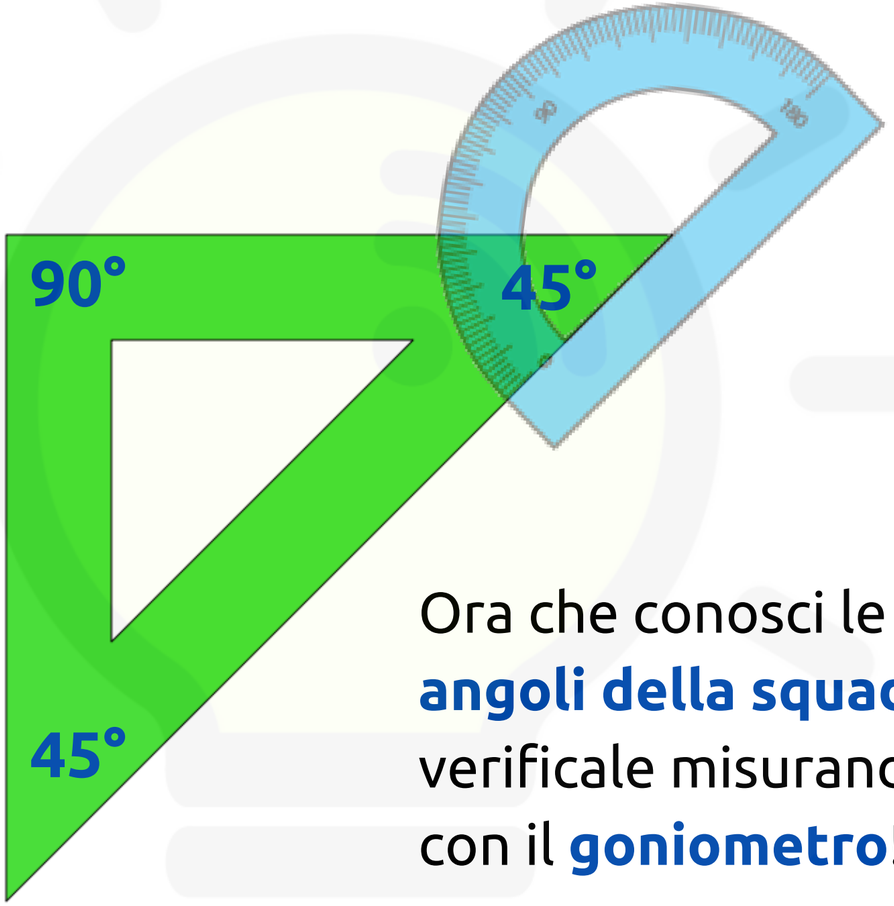

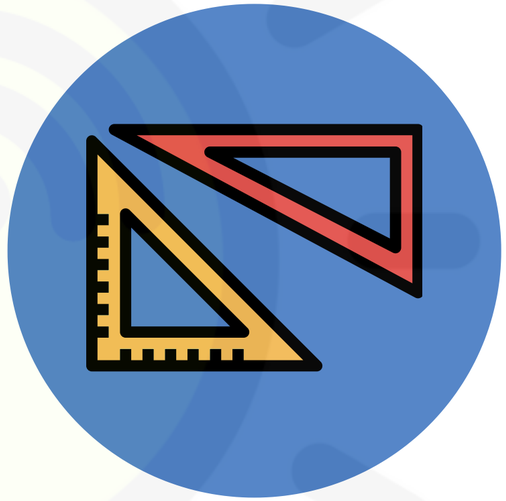

Ora che conosci le ampiezze degli **angoli della squadra più piccola**, verificale misurandoli con il **goniometro**!

## TIPI DI SQUADRE

# LE SQUADRE

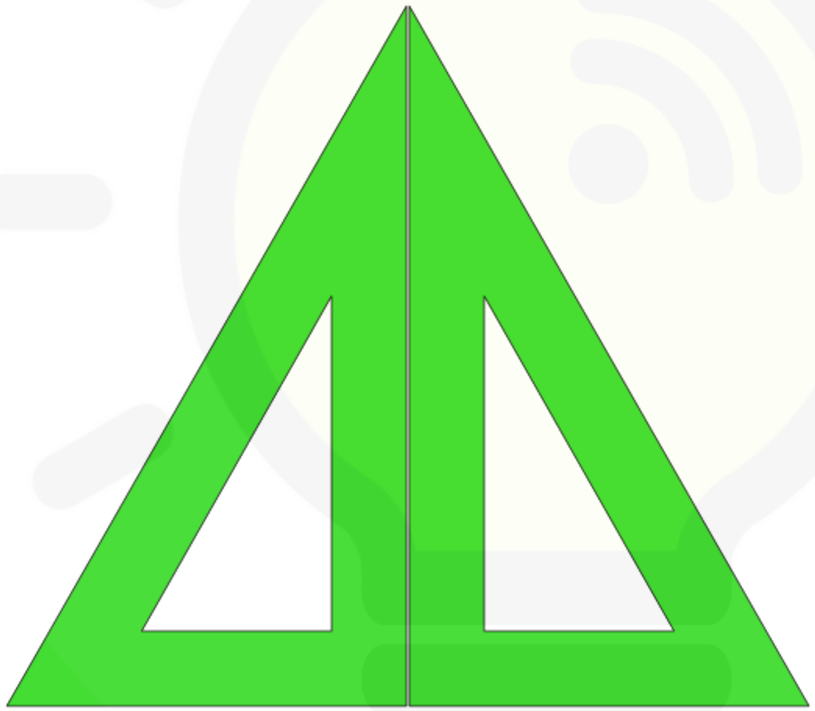

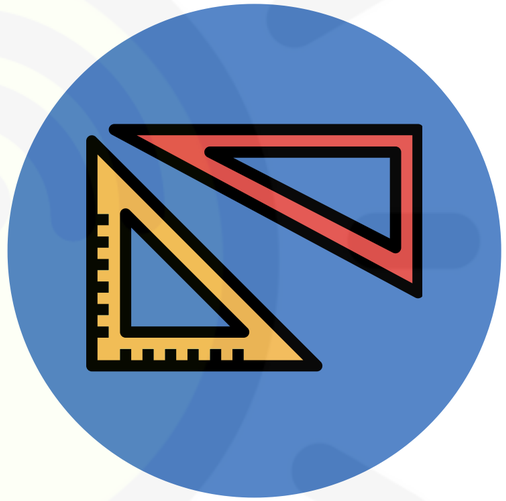

Prendi la squadra più grande
accostala in questo modo a una squadra identica

## TIPI DI SQUADRE

# LE SQUADRE

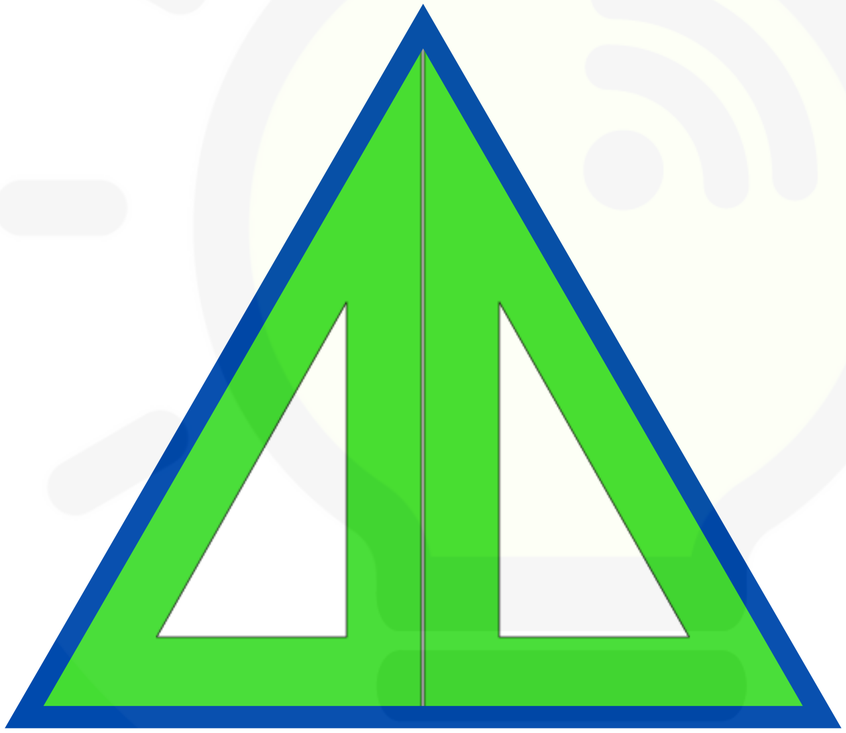

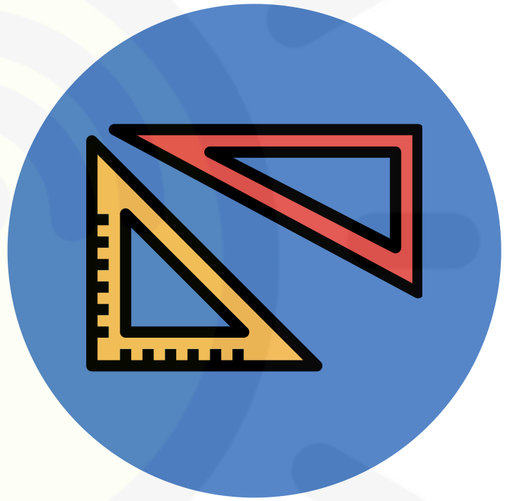

Prendi la squadra più grande
accostala in questo modo a una squadra identica

**che forma geometrica hai ottenuto?**

# TIPI DI SQUADRE

# LE SQUADRE

Prendi la squadra più grande
accostala in questo modo a una squadra identica

**che forma geometrica hai ottenuto?**

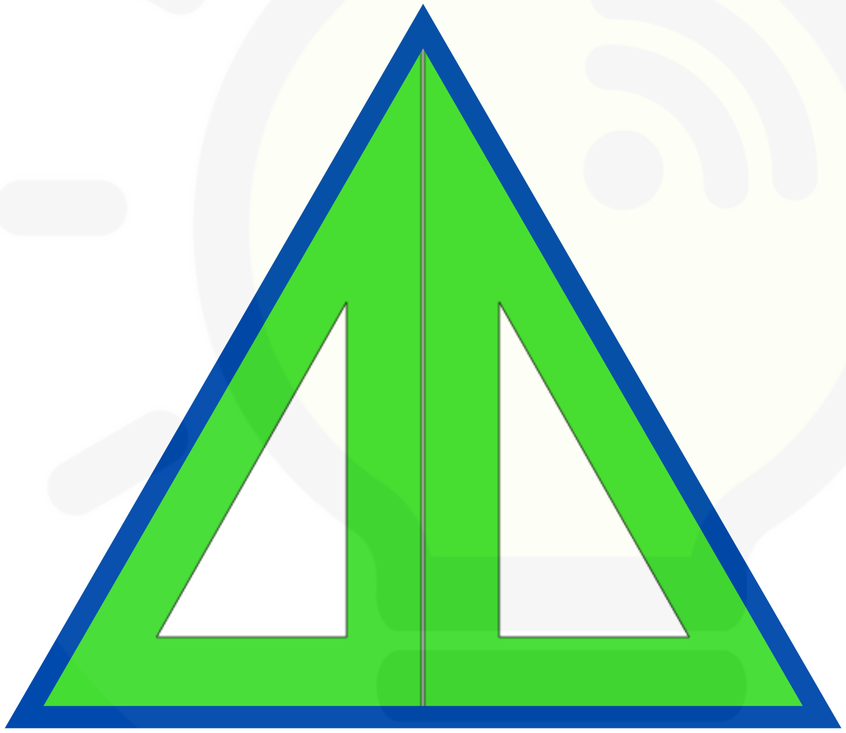

misura i lati...

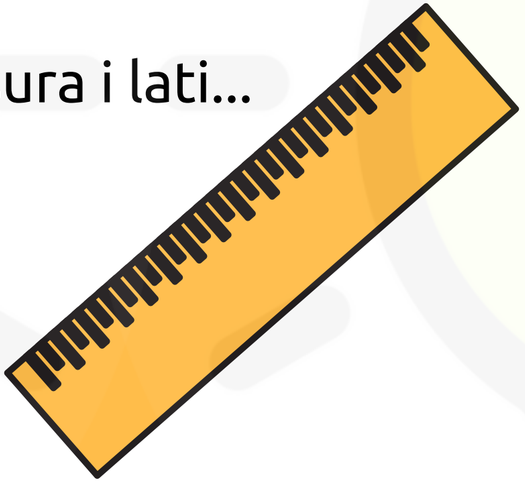

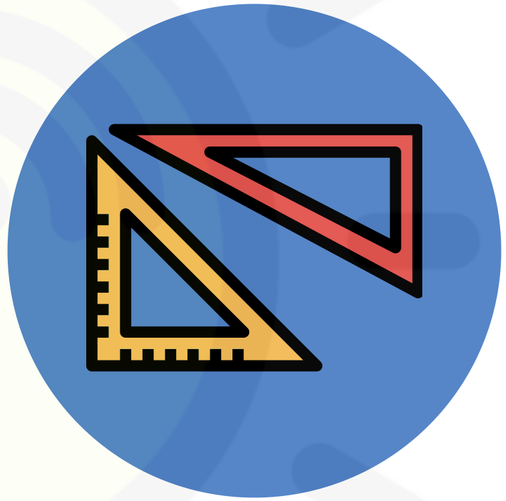

# TIPI DI SQUADRE

# LE SQUADRE

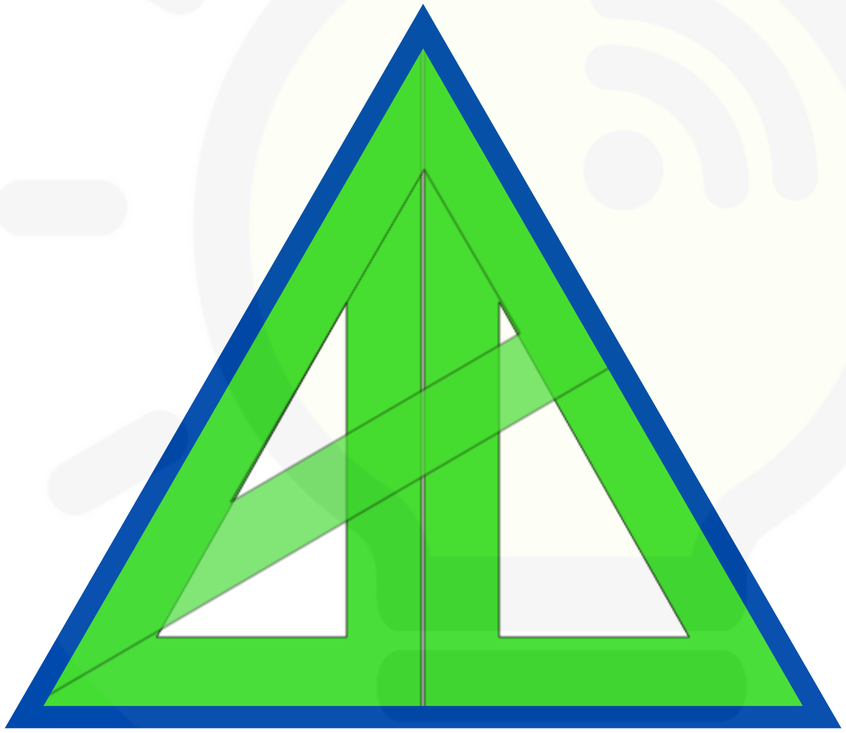

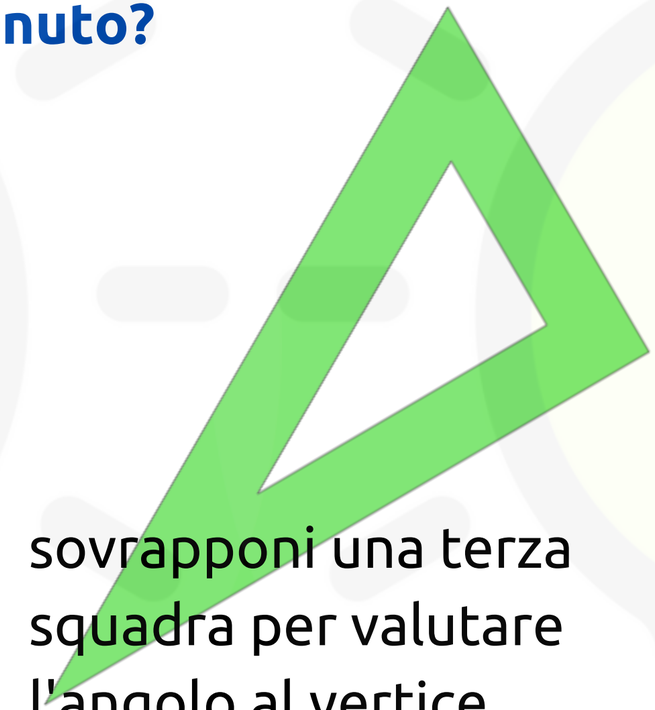

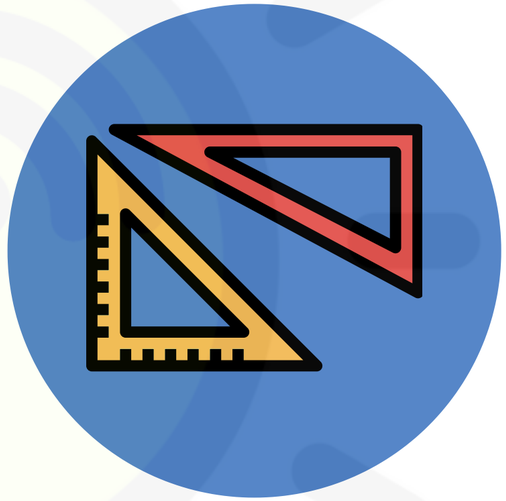

Prendi la squadra più grande
accostala in questo modo a una squadra identica

**che forma geometrica hai ottenuto?**

sovrapponi una terza
squadra per valutare
l'angolo al vertice...

# TIPI DI SQUADRE

# LE SQUADRE

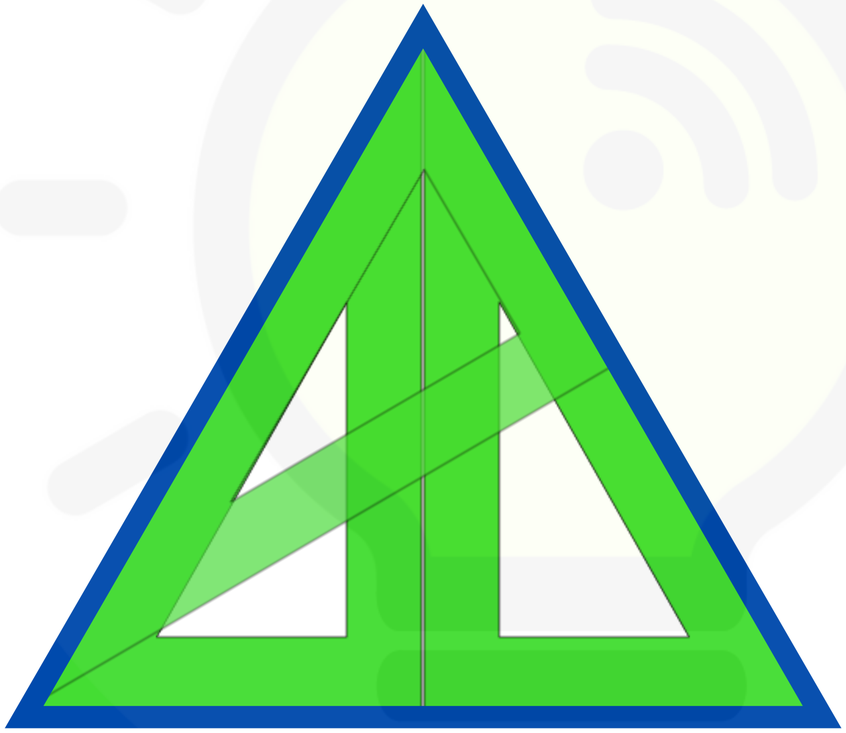

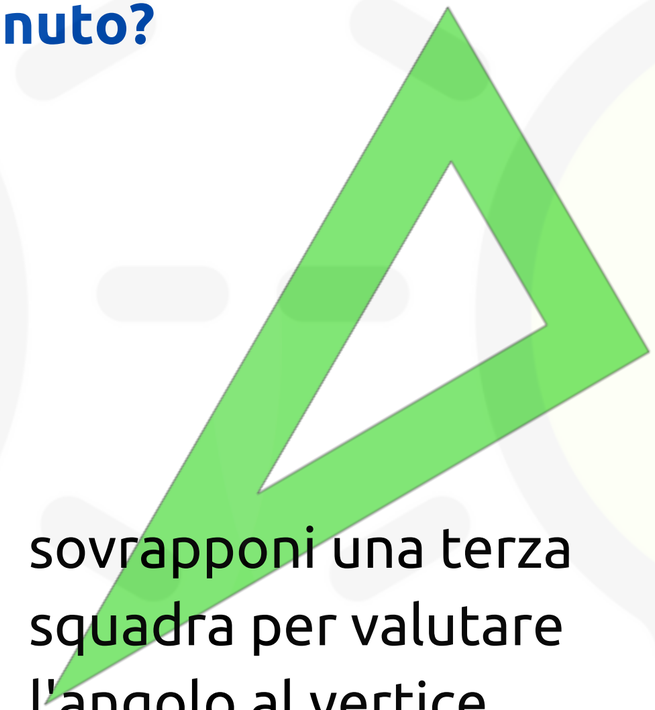

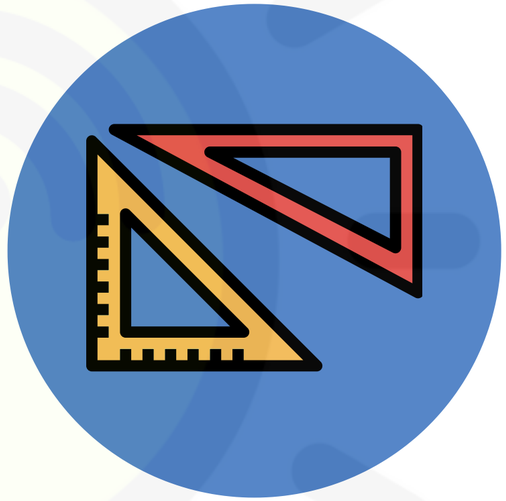

Prendi la squadra più grande
accostala in questo modo a una squadra identica

**che forma geometrica hai ottenuto?**

sovrapponi una terza
squadra per valutare
l'angolo al vertice...

ha la stessa ampiezza dei
due angoli alla base!

## TIPI DI SQUADRE

# LE SQUADRE

Prendi la squadra più grande
accostala in questo modo a una squadra identica

**che forma geometrica hai ottenuto?**

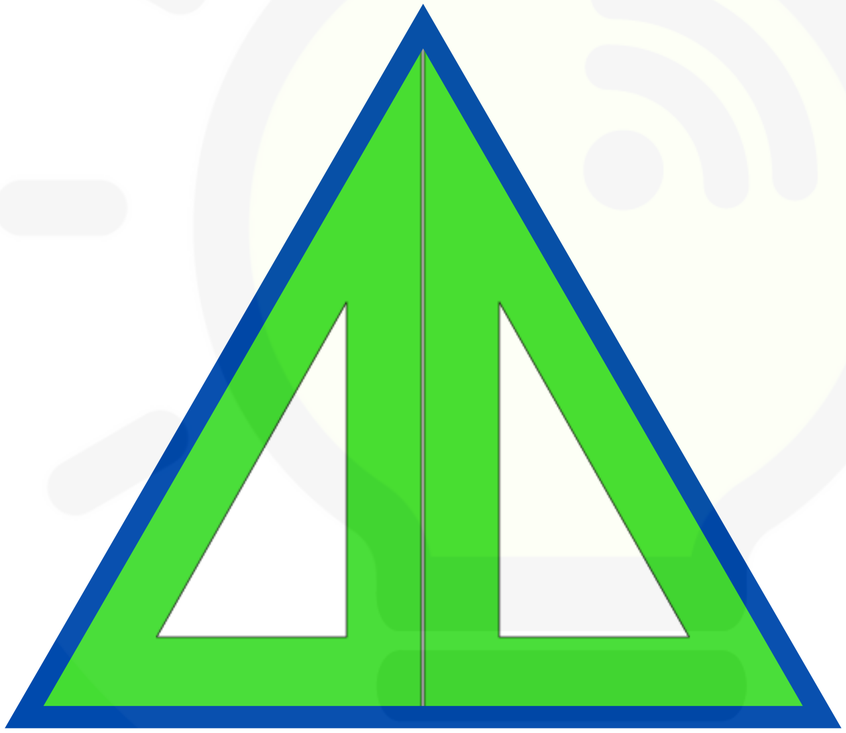

**UN TRIANGOLO EQUILATERO!**

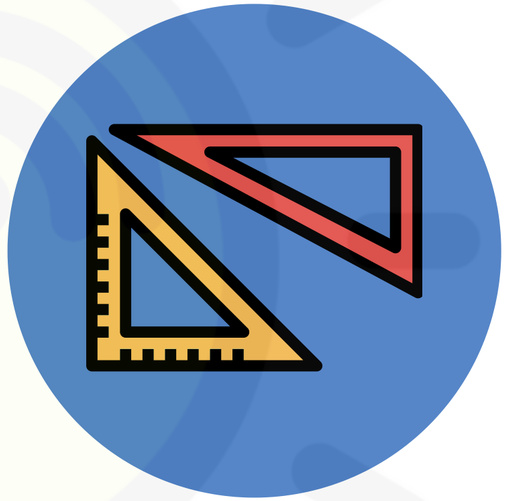

# TIPI DI SQUADRE

# LE SQUADRE

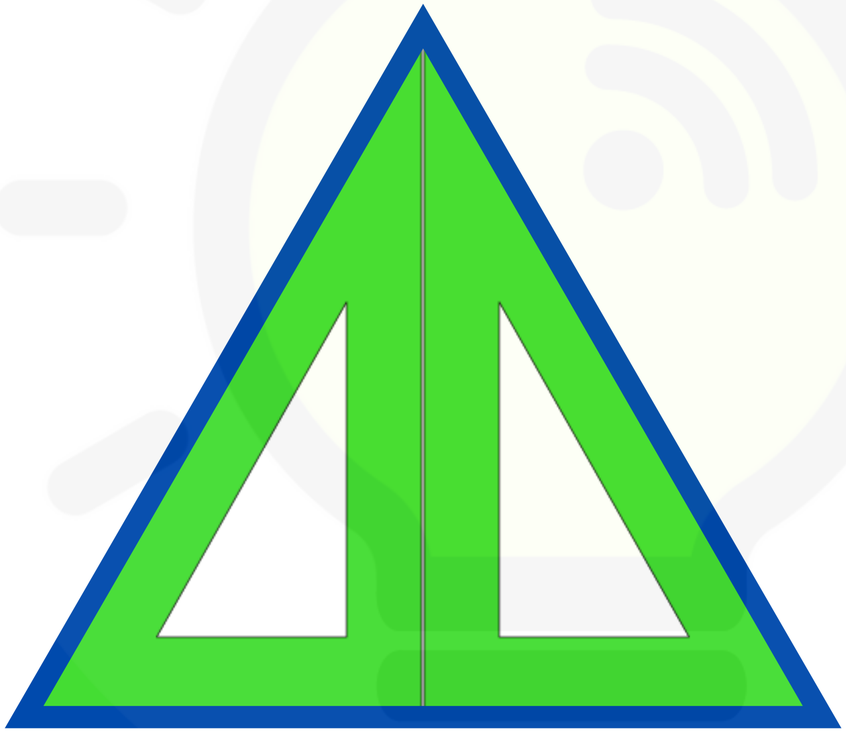

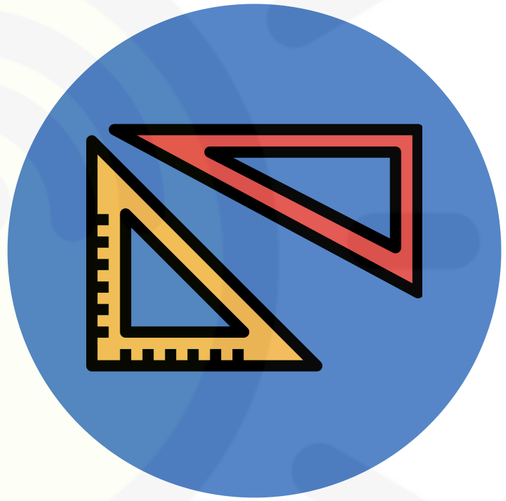

Prendi la squadra più grande
accostala in questo modo a una squadra identica

**UN TRIANGOLO EQUILATERO!**

**Prova a indovinare l'ampiezza dei tre angoli della squadra**

# TIPI DI SQUADRE

# LE SQUADRE

Prendi la squadra più grande
accostala in questo modo a una squadra identica

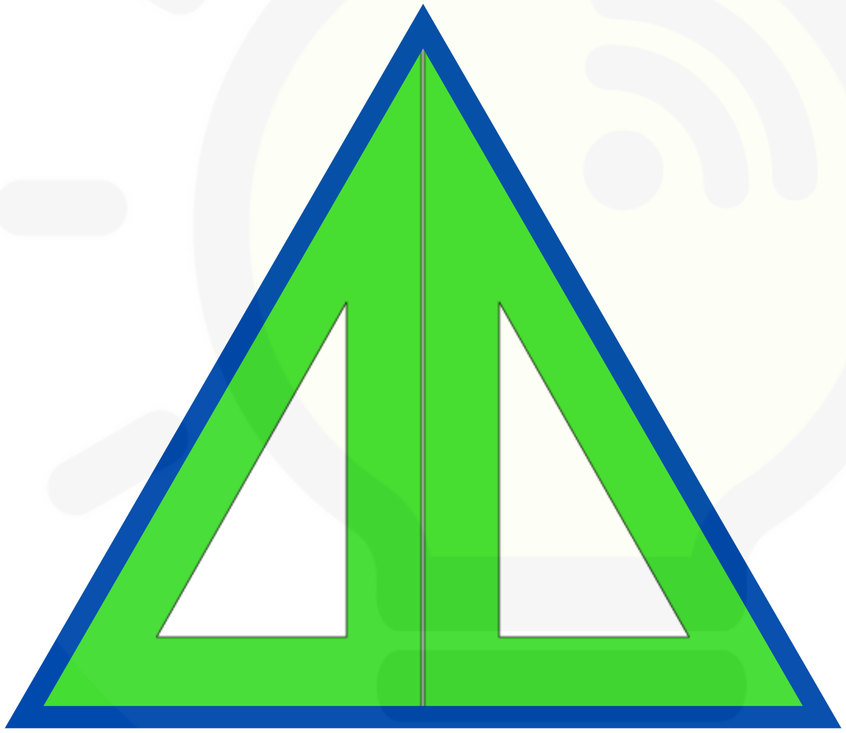

**UN TRIANGOLO EQUILATERO!**

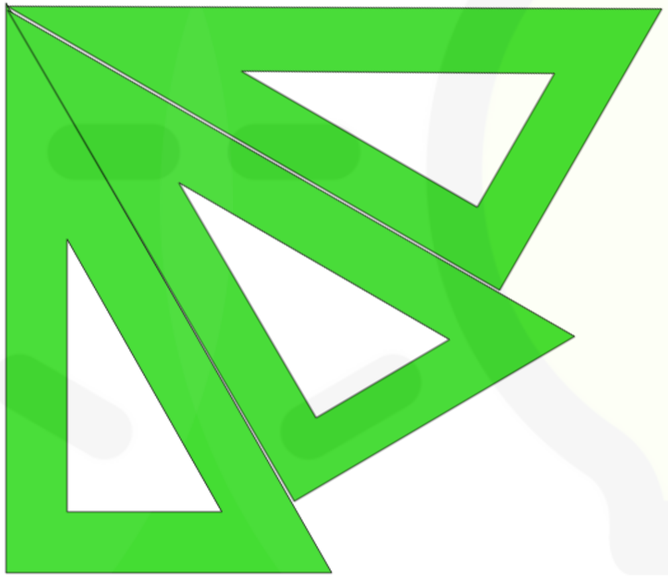

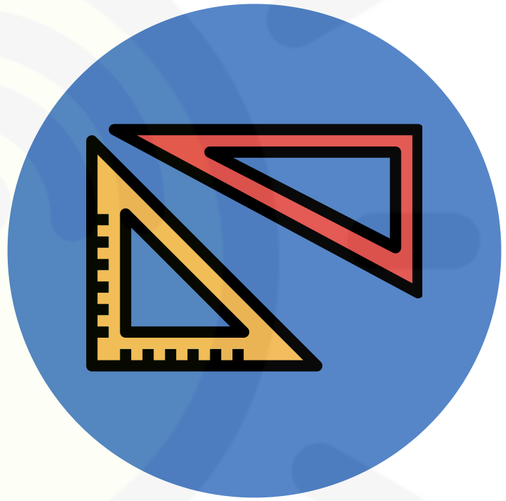

Prova a avvicinare in questo
modo tre squadre uguali,
accostando gli angoli più piccoli

## TIPI DI SQUADRE

# LE SQUADRE

Prendi la squadra più grande
accostala in questo modo a una squadra identica

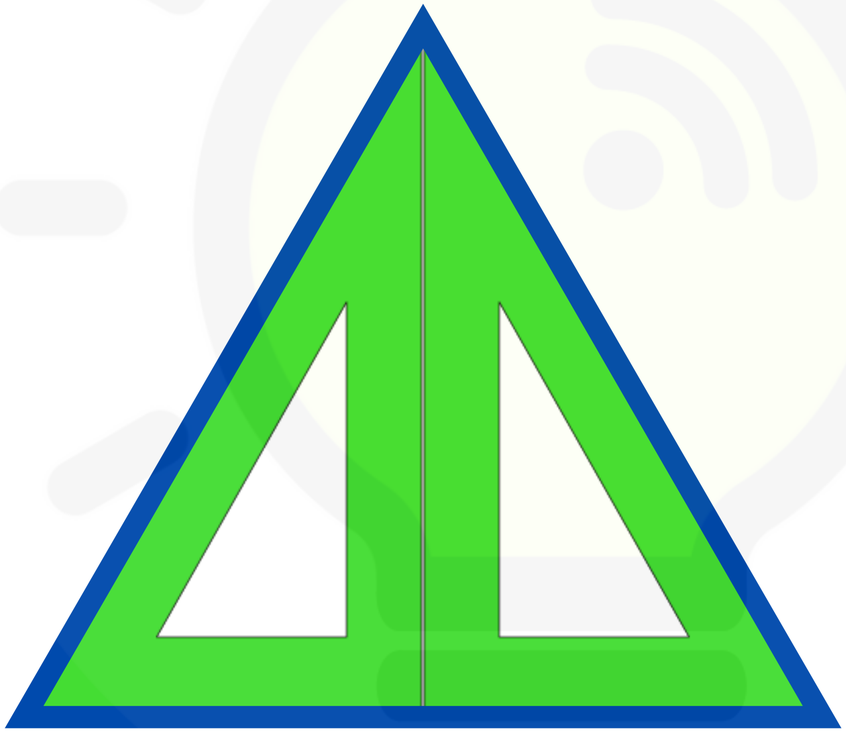

**UN TRIANGOLO EQUILATERO!**

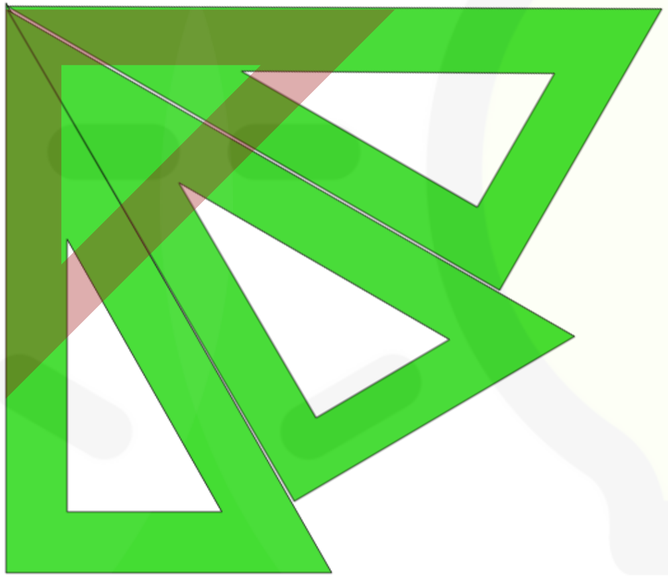

Prova a comporre in questo
modo tre squadre uguali,
accostando gli angoli più piccoli

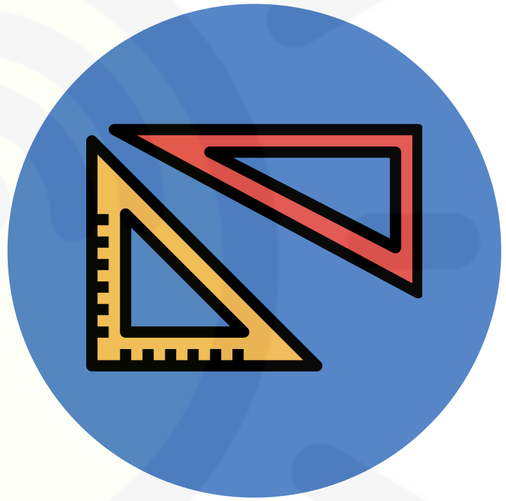

## TIPI DI SQUADRE

# LE SQUADRE

Prendi la squadra più grande
accostala in questo modo a una squadra identica

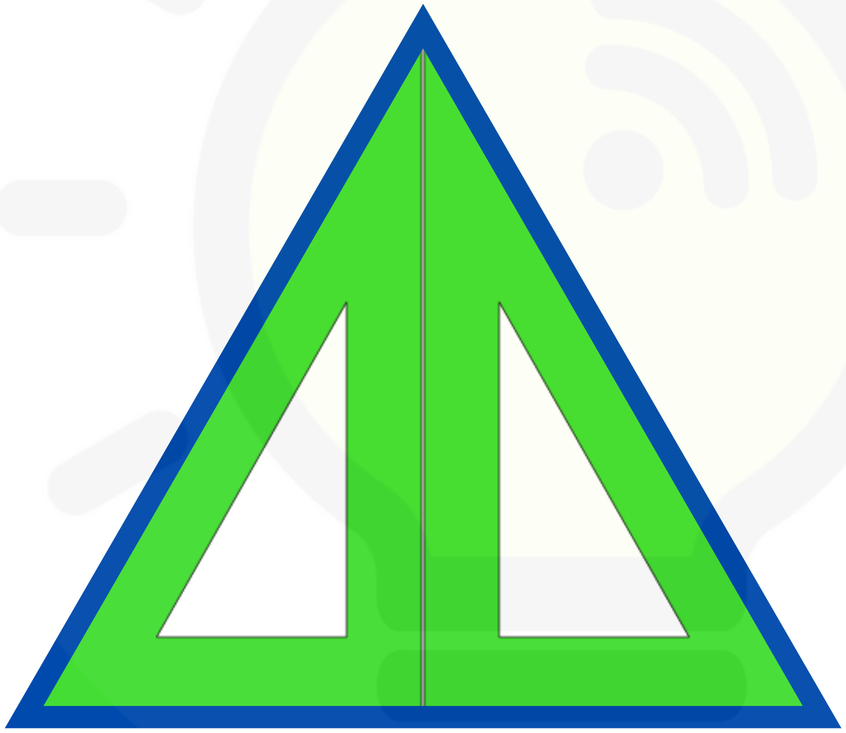

**UN TRIANGOLO EQUILATERO!**

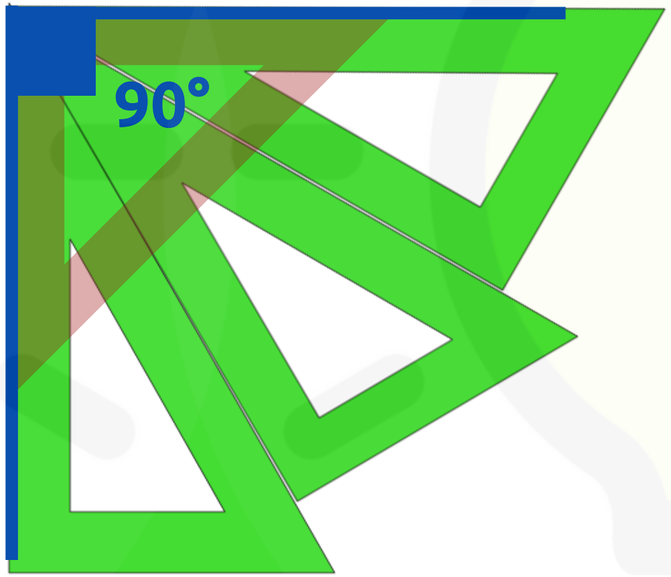


Prova a comporre in questo
modo tre squadre uguali,
accostando gli angoli più piccoli

Formano un angolo di 90°!

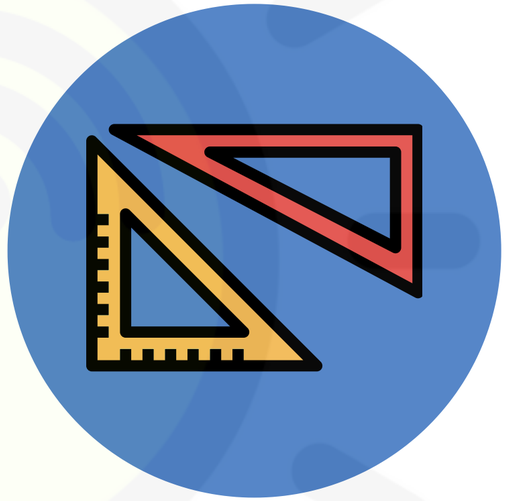

# TIPI DI SQUADRE

# LE SQUADRE

Prendi la squadra più grande
accostala in questo modo a una squadra identica

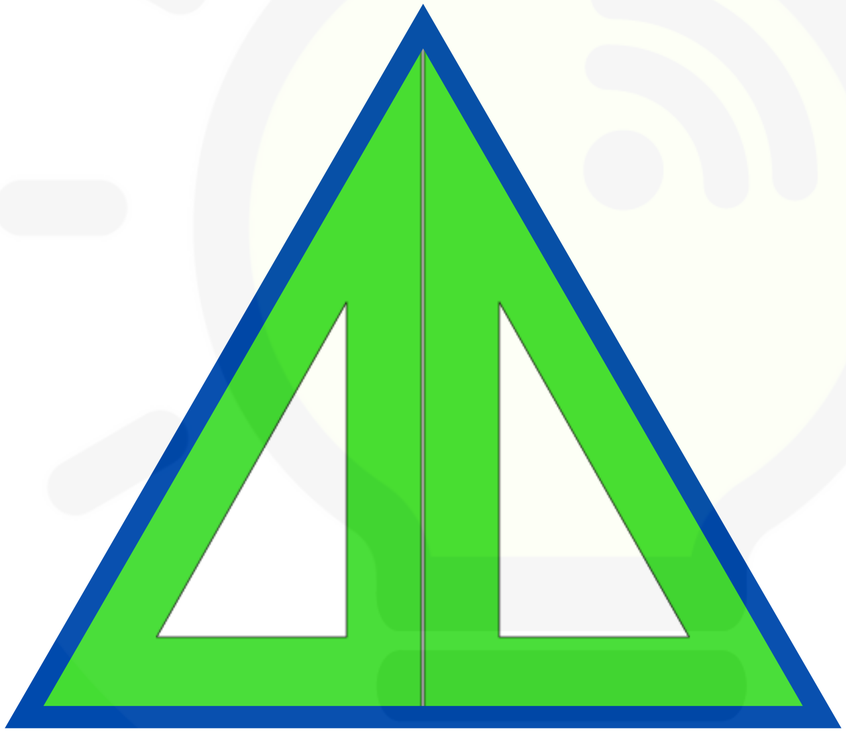

**UN TRIANGOLO EQUILATERO!**

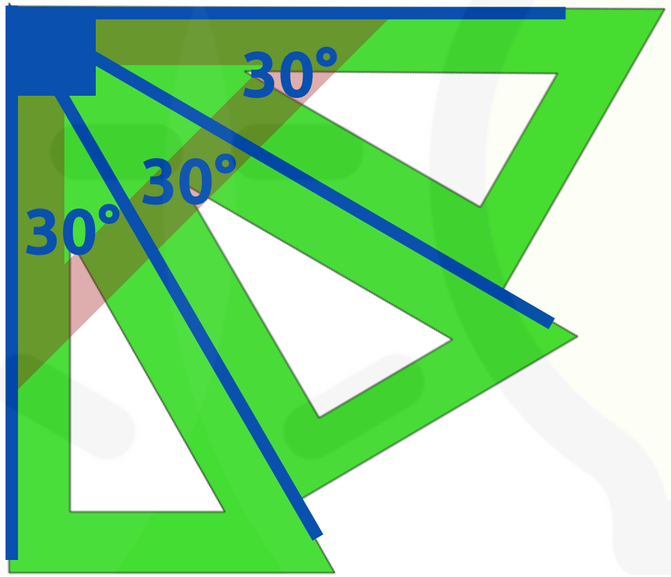

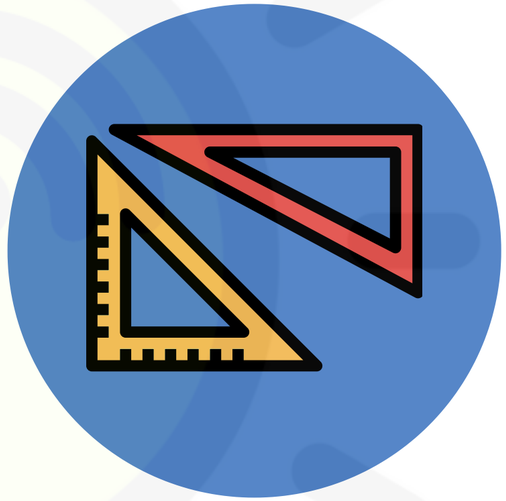

Prova a comporre in questo
modo tre squadre uguali,
accostando gli angoli più piccoli

Formano un angolo di 90°!

# TIPI DI SQUADRE

# LE SQUADRE

Prendi la squadra più grande
accostala in questo modo a una squadra identica

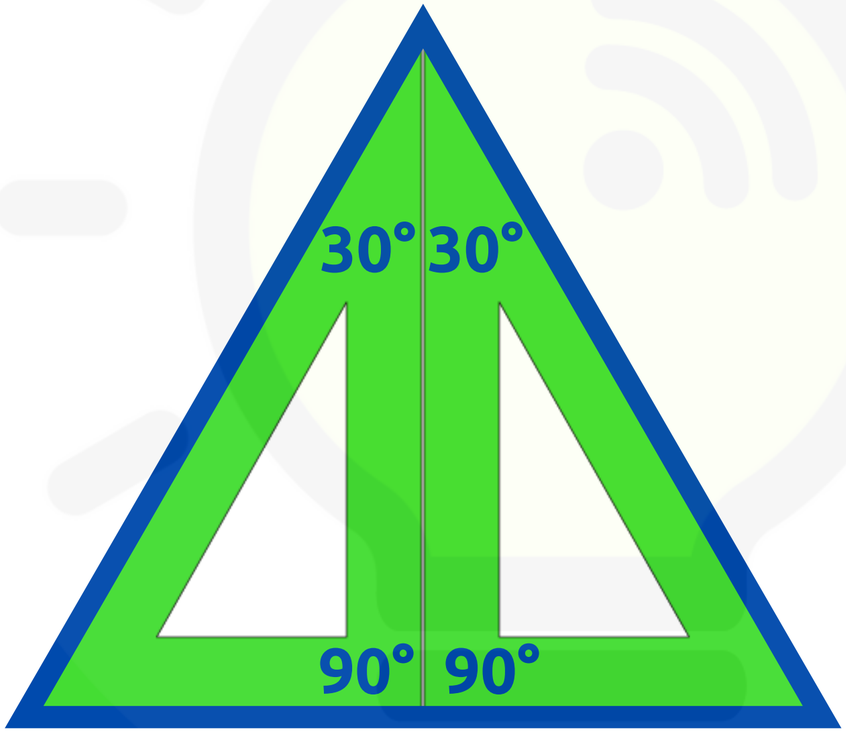


**UN TRIANGOLO EQUILATERO!**

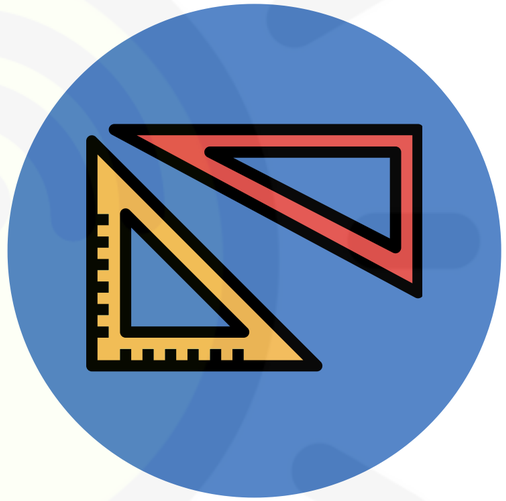

# TIPI DI SQUADRE

# LE SQUADRE

Prendi la squadra più grande
accostala in questo modo a una squadra identica

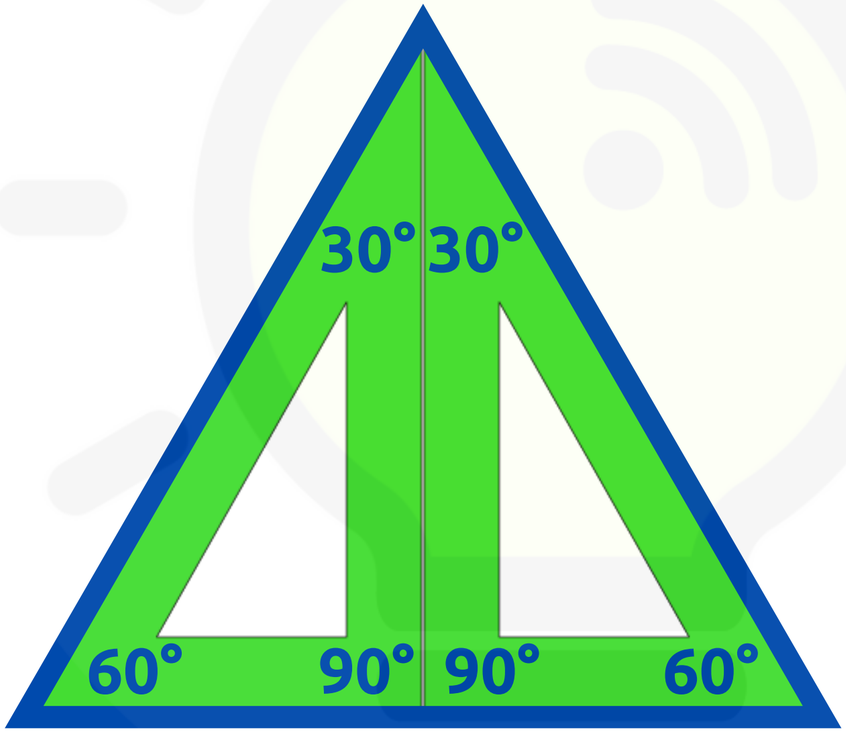


**UN TRIANGOLO EQUILATERO!**

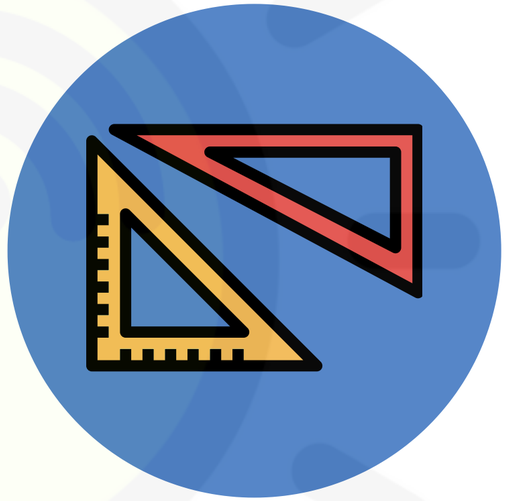

# TIPI DI SQUADRE

# LE SQUADRE

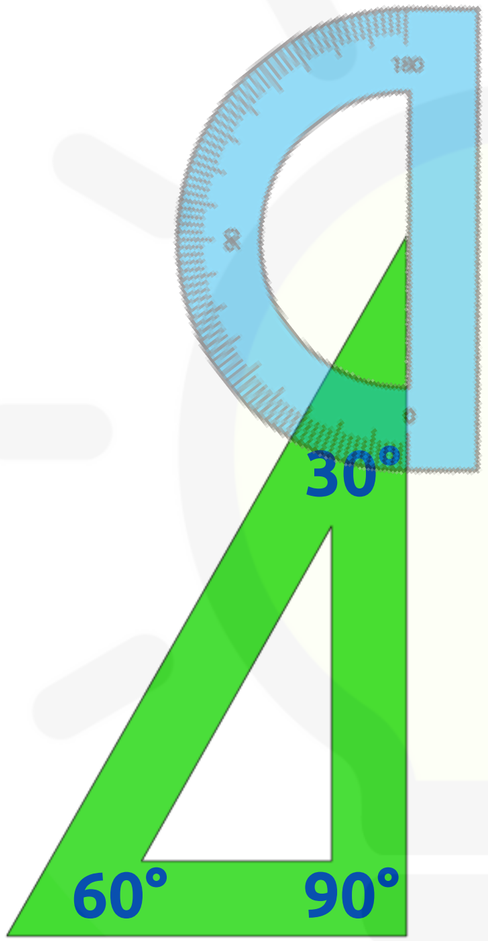


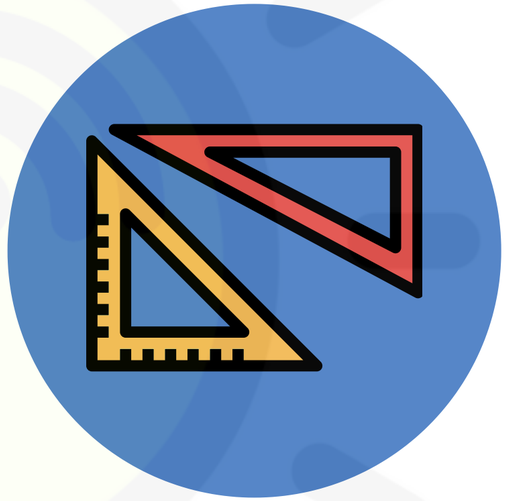

Ora che conosci le ampiezze degli **angoli della squadra più grande**, verificale misurandole con il **goniometro**!

## TIPI DI SQUADRE

# LE SQUADRE

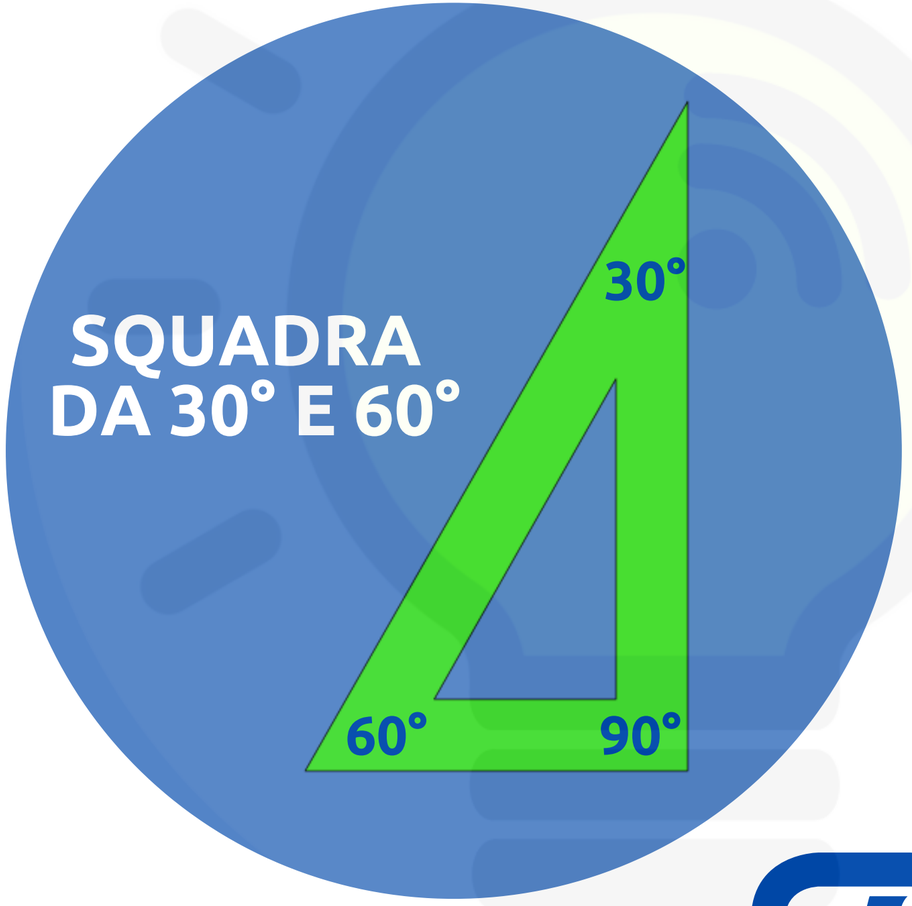

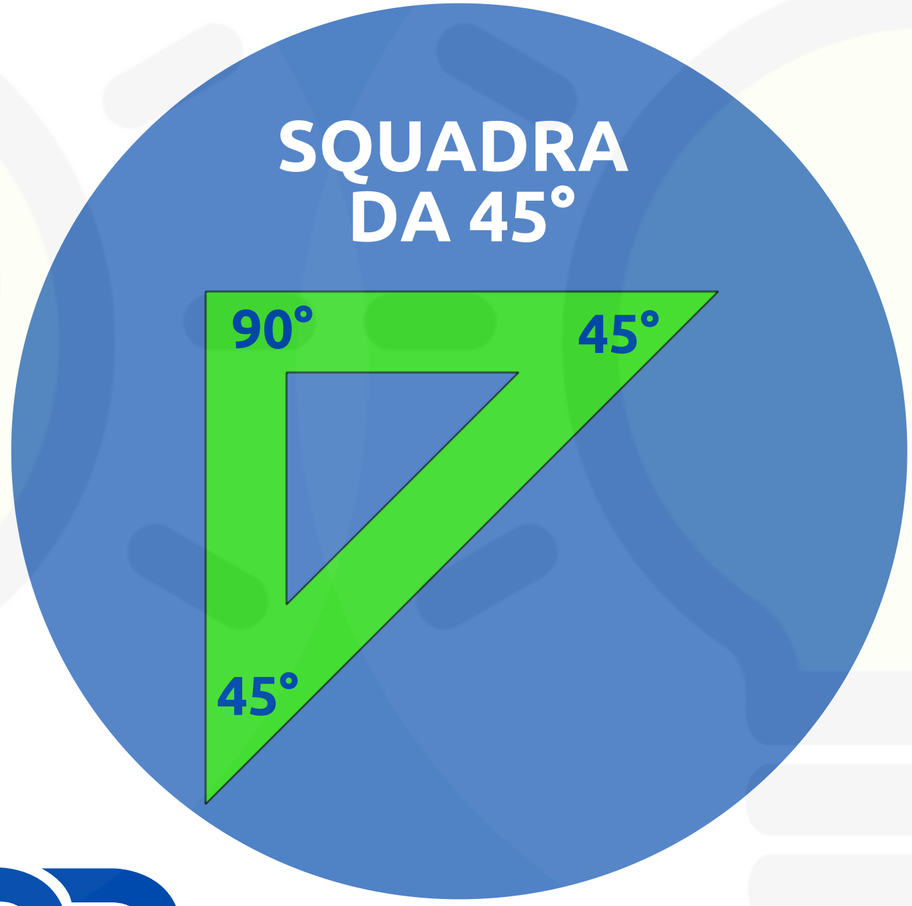

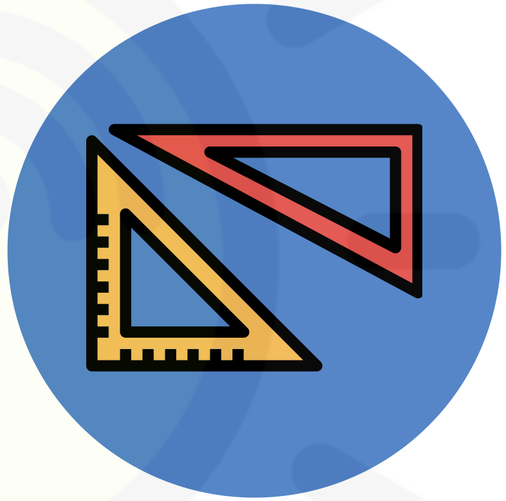

Riassumendo, per tracciare le linee rette abbiamo a disposizione due squadrette:

## TIPI DI SQUADRE

## SCARICA LA PRESENTAZIONE

## SEGUI IL LINK NELLE NOTE DEL VIDEO

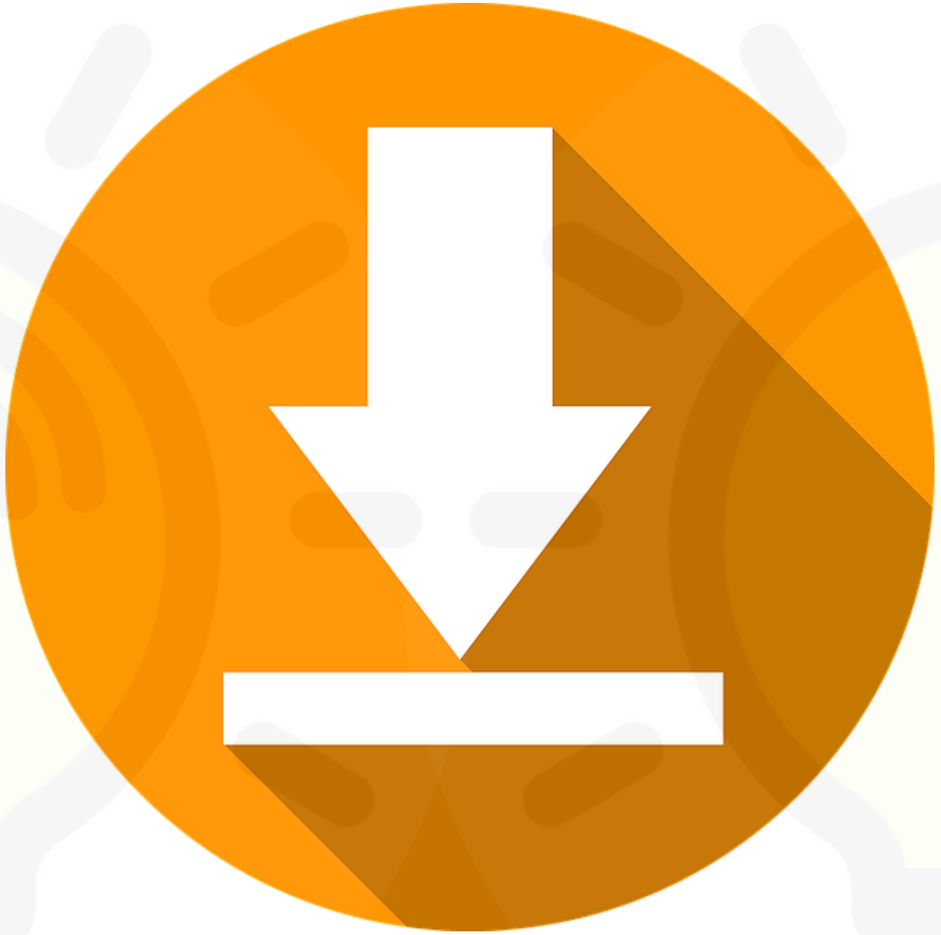

Immagini tratte da: Pixabay, Freepik, Canva

**tecnologiaduepuntozero.it**

a cura di Martina Baldini

Tecnologiaduepuntozero

TecnologiaDuepuntozero

Tecnologia Duepuntozero

**tecnologiaduepuntozero.it**

a cura di Martina Baldini

Tecnologiaduepuntozero

TecnologiaDuepuntozero

Tecnologia Duepuntozero